4 Talen 0 – 3

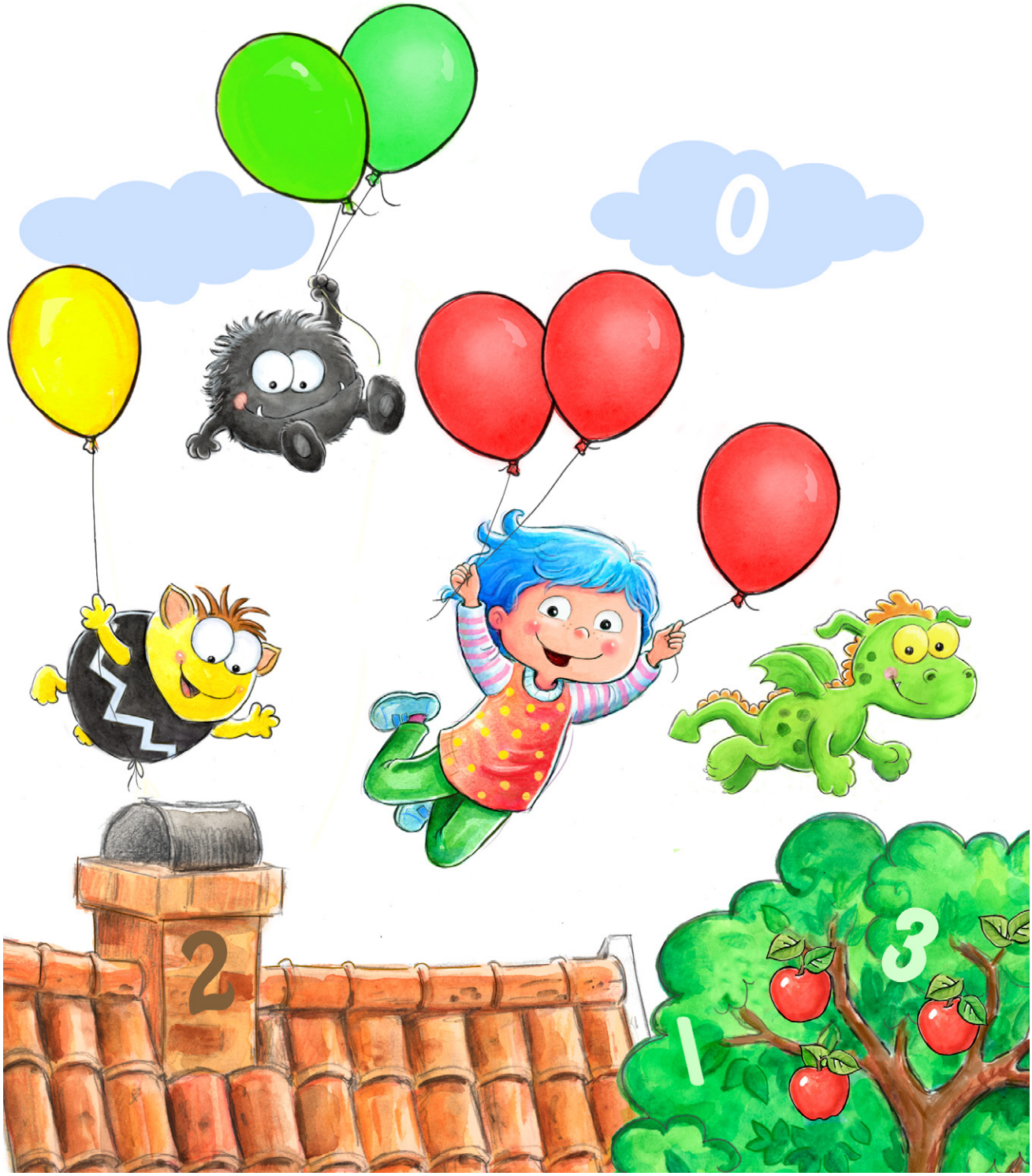

© Skolplus AB. Användande av detta upphovsrättsskyddade material kräver giltig licens för Skolplus.

Talen 0-3

Samtalsbild. Hur många ballonger har filurerna, Matilda och draken? Hur många moln finns det och hur många äpplen? Hitta de gömda siffrorna.

UPPTÄCKTSRESAN Skolplus.se Fk

0

Vilka är 0? Ringa in.

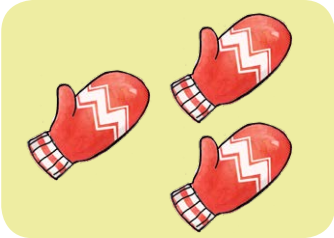
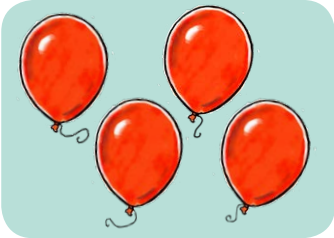

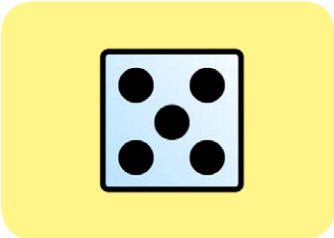
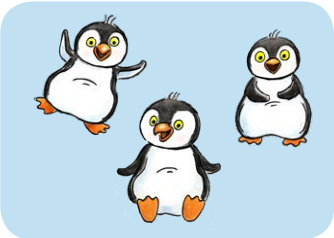

Skriv 0.

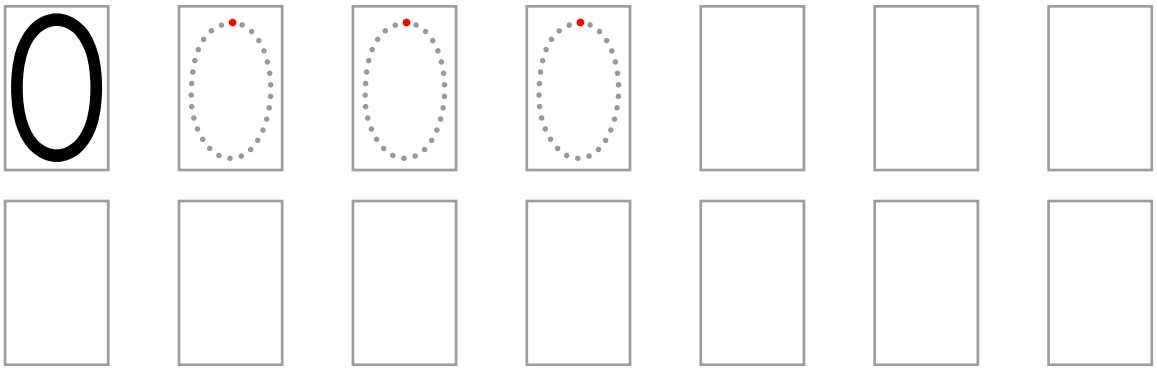

© Skolplus AB. Användande av detta upphovsrättsskyddade material kräver giltig licens för Skolplus.

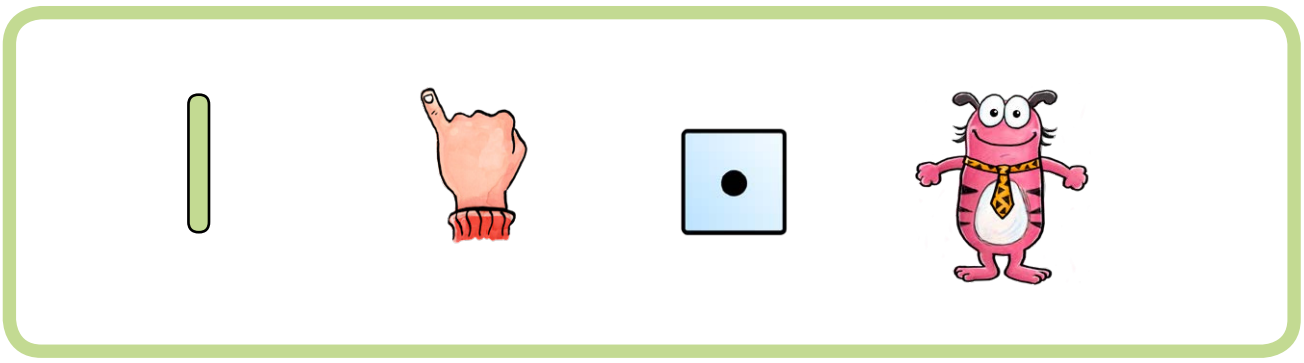

Vilka är 1? Ringa in.

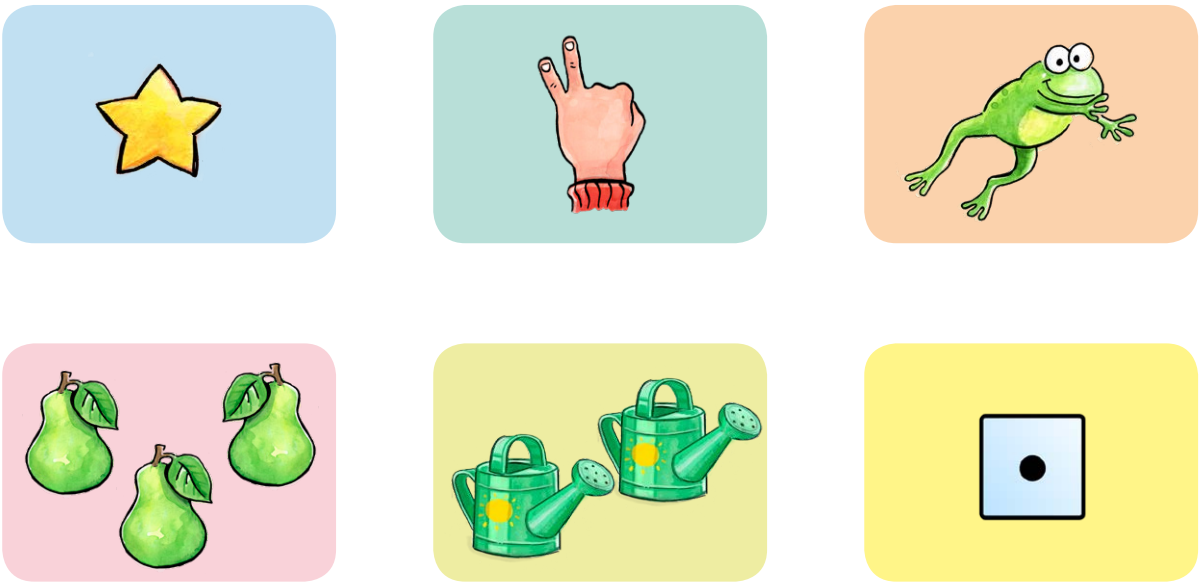

Skriv 1.

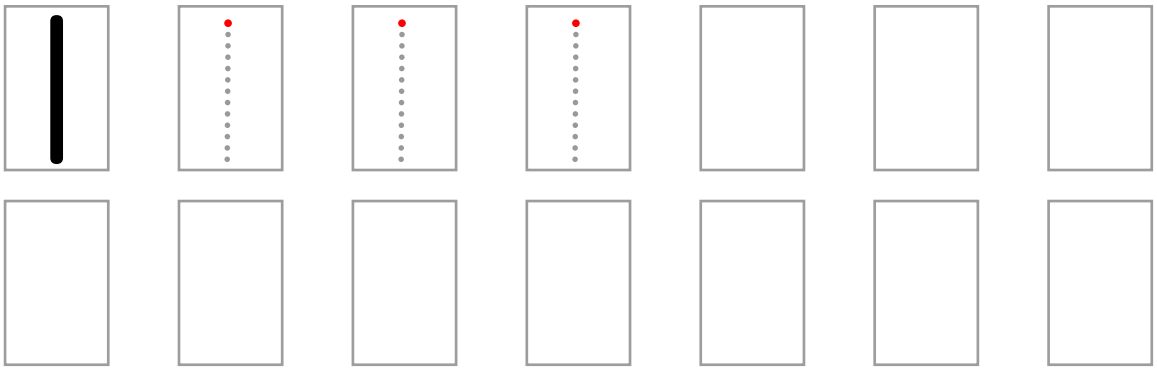

© Skolplus AB. Användande av detta upphovsrättsskyddade material kräver giltig licens för Skolplus.

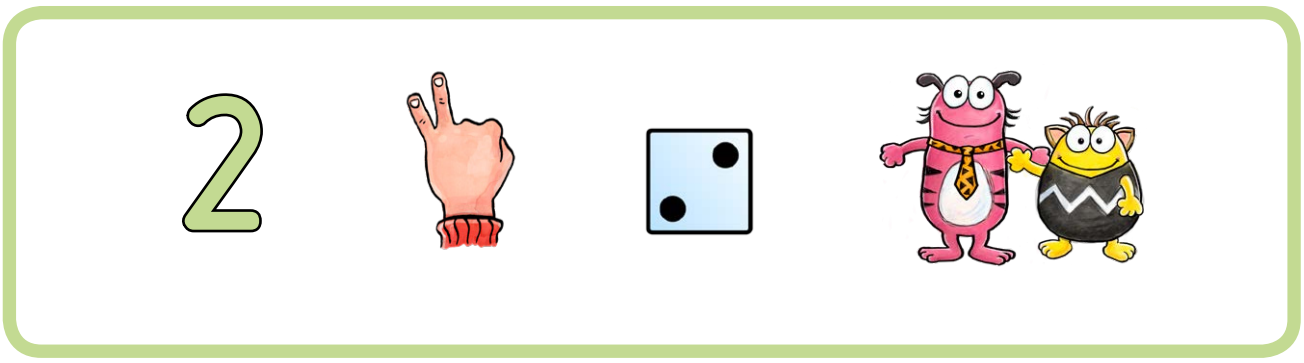

Vilka är 2? Ringa in.

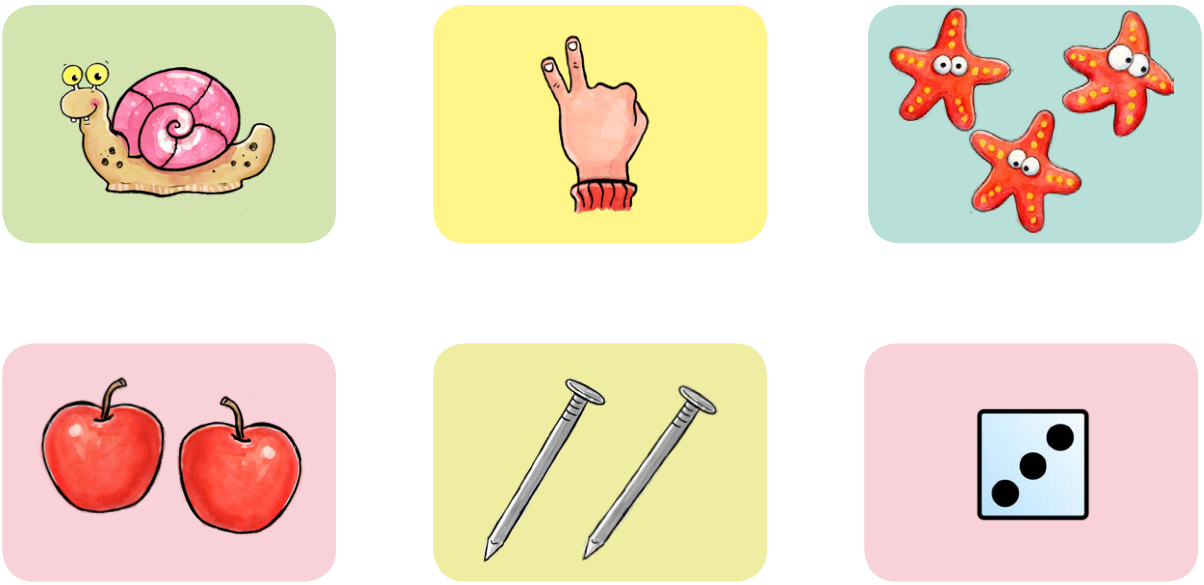

Skriv 2.

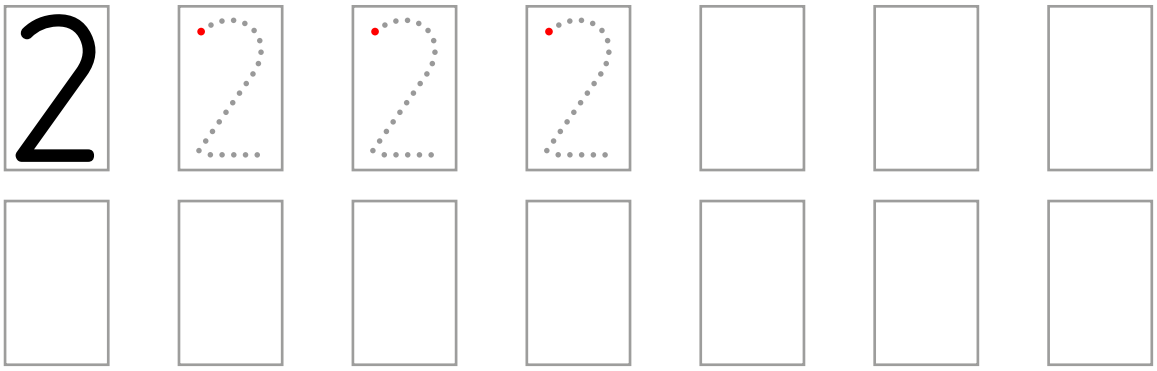

© Skolplus AB. Användande av detta upphovsrättsskyddade material kräver giltig licens för Skolplus.

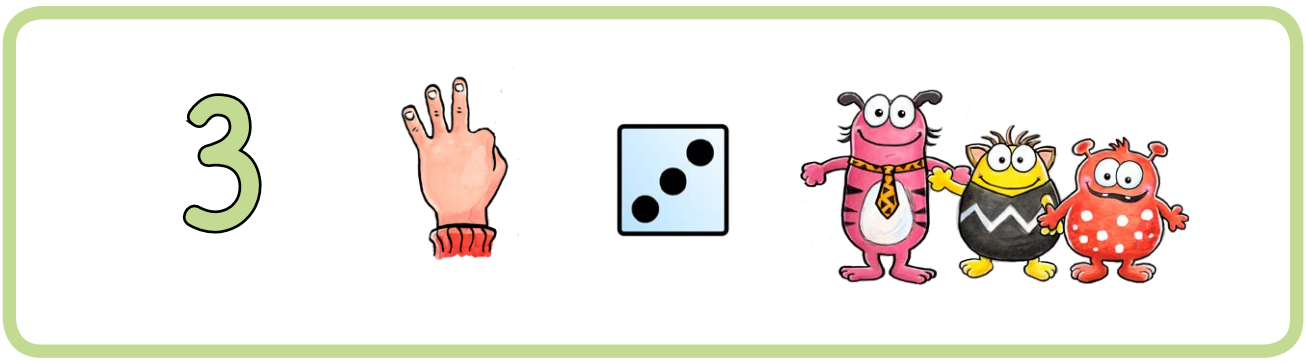

Vilka är 3? Ringa in.

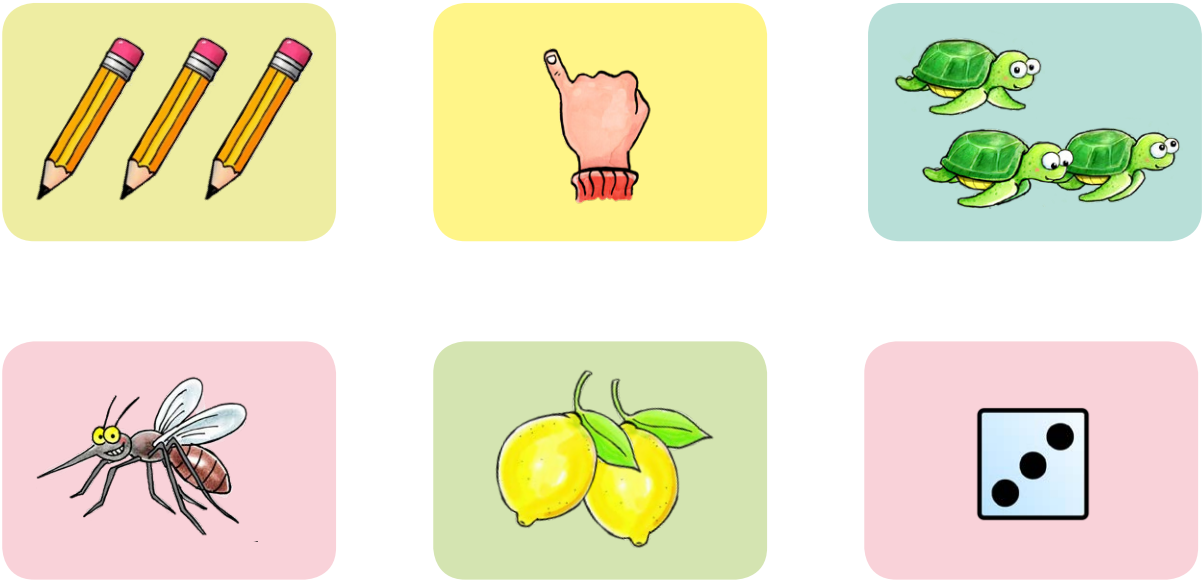

Skriv 3.

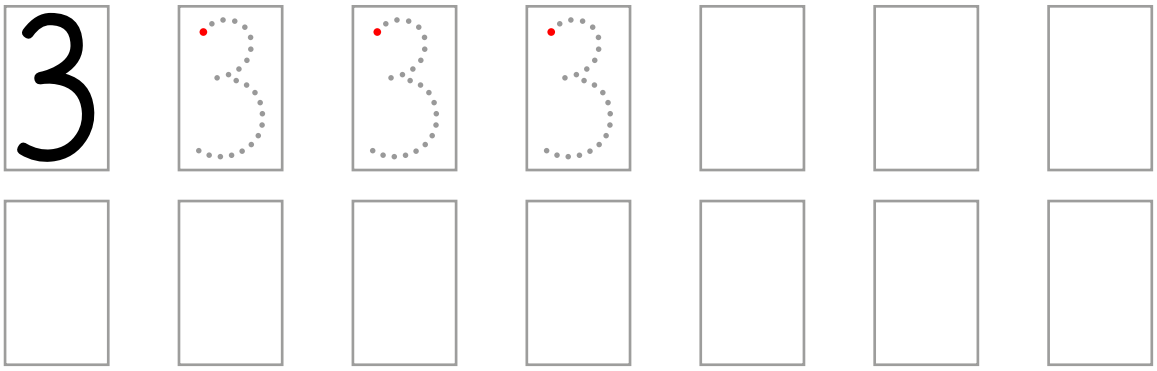

© Skolplus AB. Användande av detta upphovsrättsskyddade material kräver giltig licens för Skolplus.

Gör grupper.

2

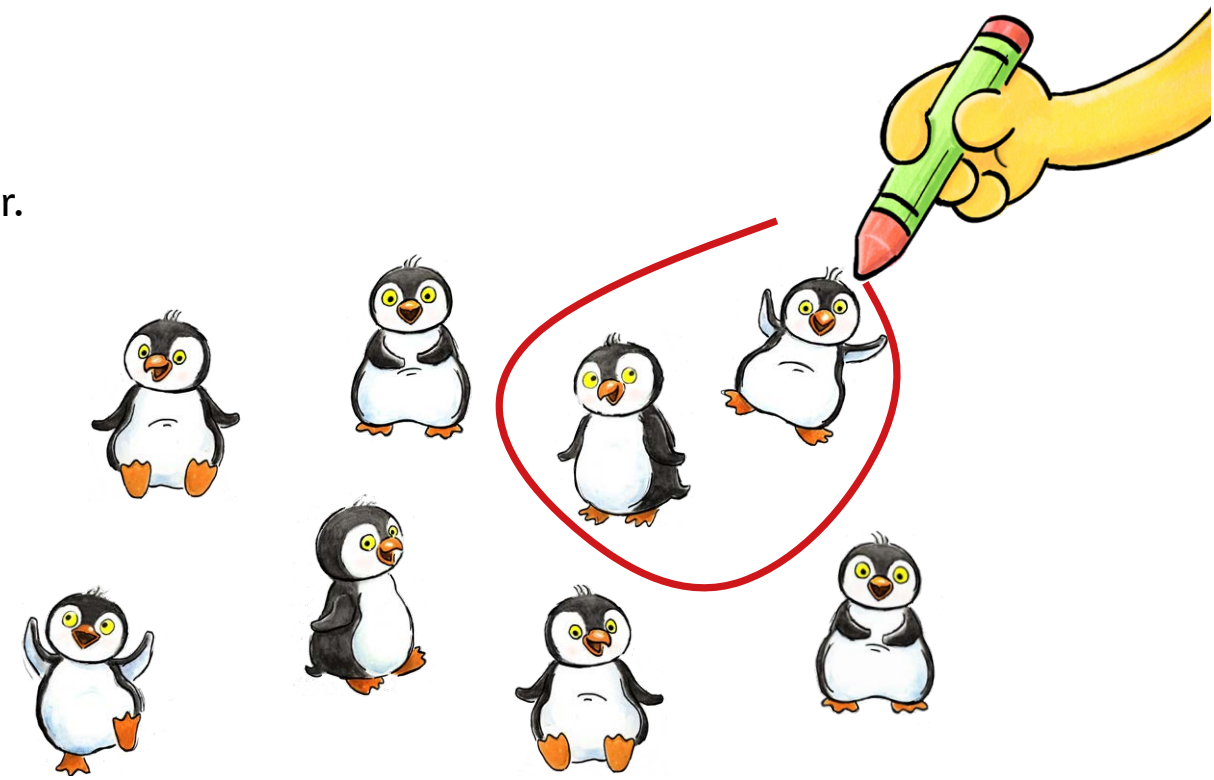

3

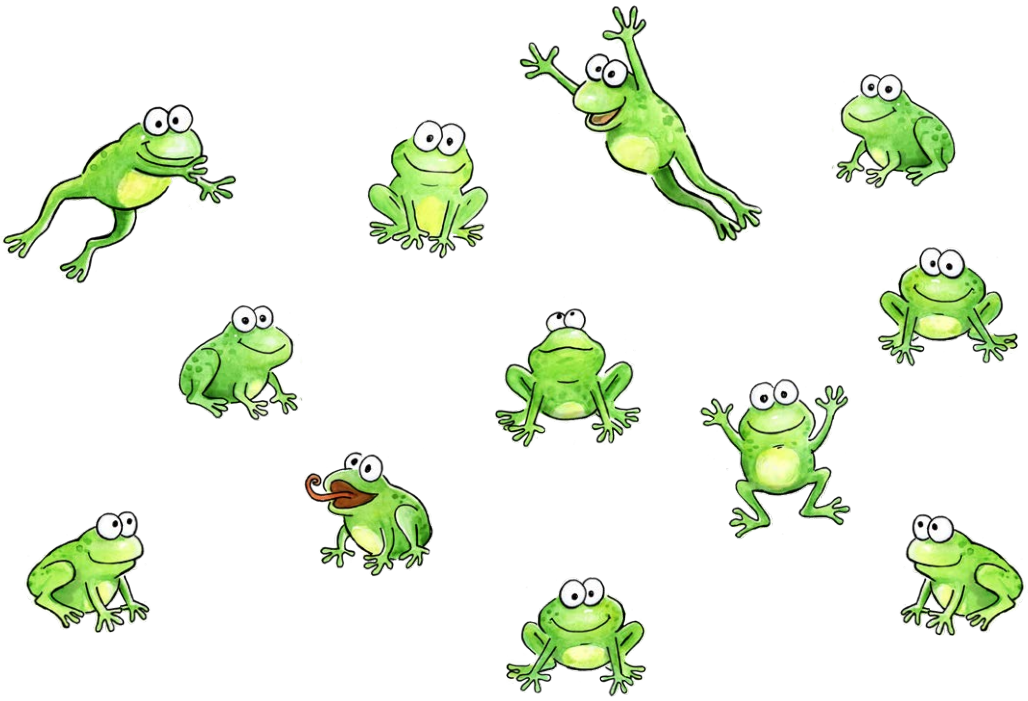

© Skolplus AB. Användande av detta upphovsrättsskyddade material kräver giltig licens för Skolplus.

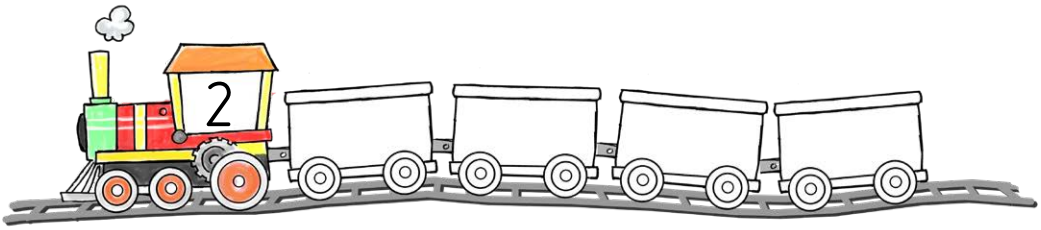

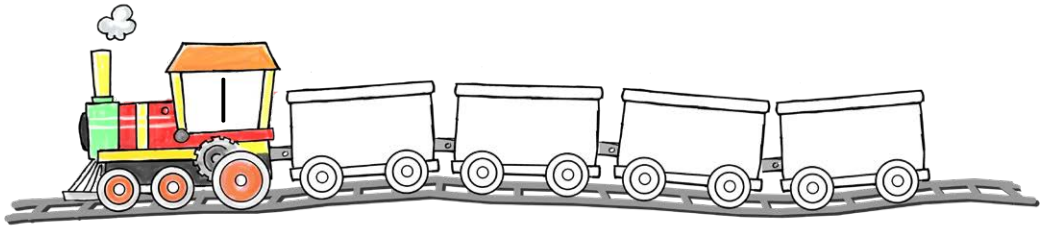

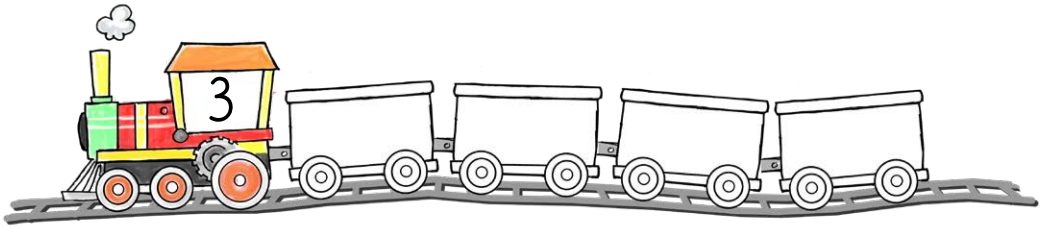

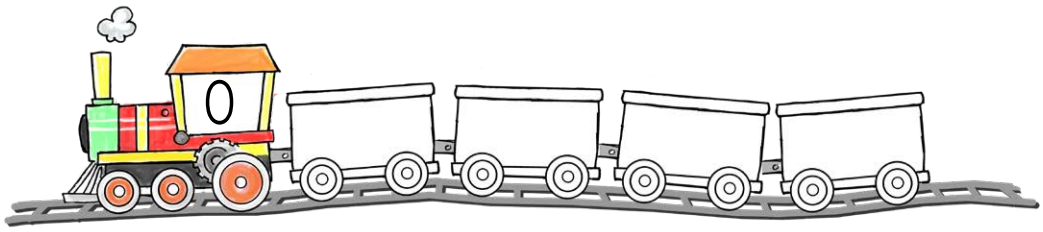

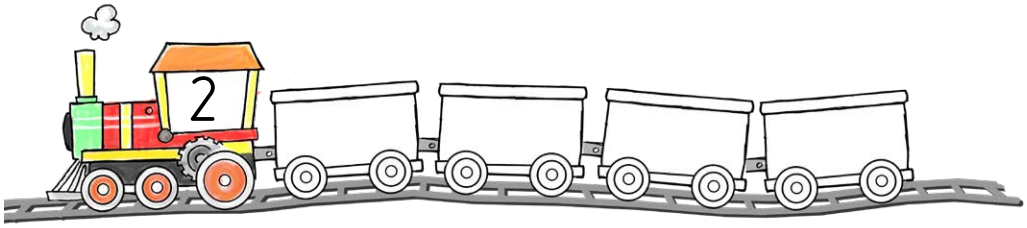

Måla rätt antal vagnar.

© Skolplus AB. Användande av detta upphovsrättsskyddade material kräver giltig licens för Skolplus.

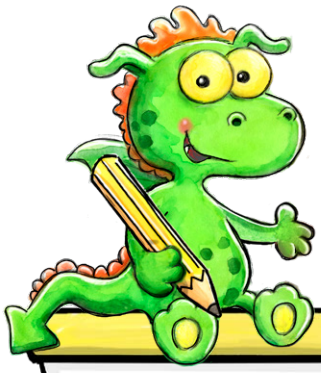

Rita rätt antal föremål i burkarna.

0

1

2

3

© Skolplus AB. Användande av detta upphovsrättsskyddade material kräver giltig licens för Skolplus.