8 Talen 7-10

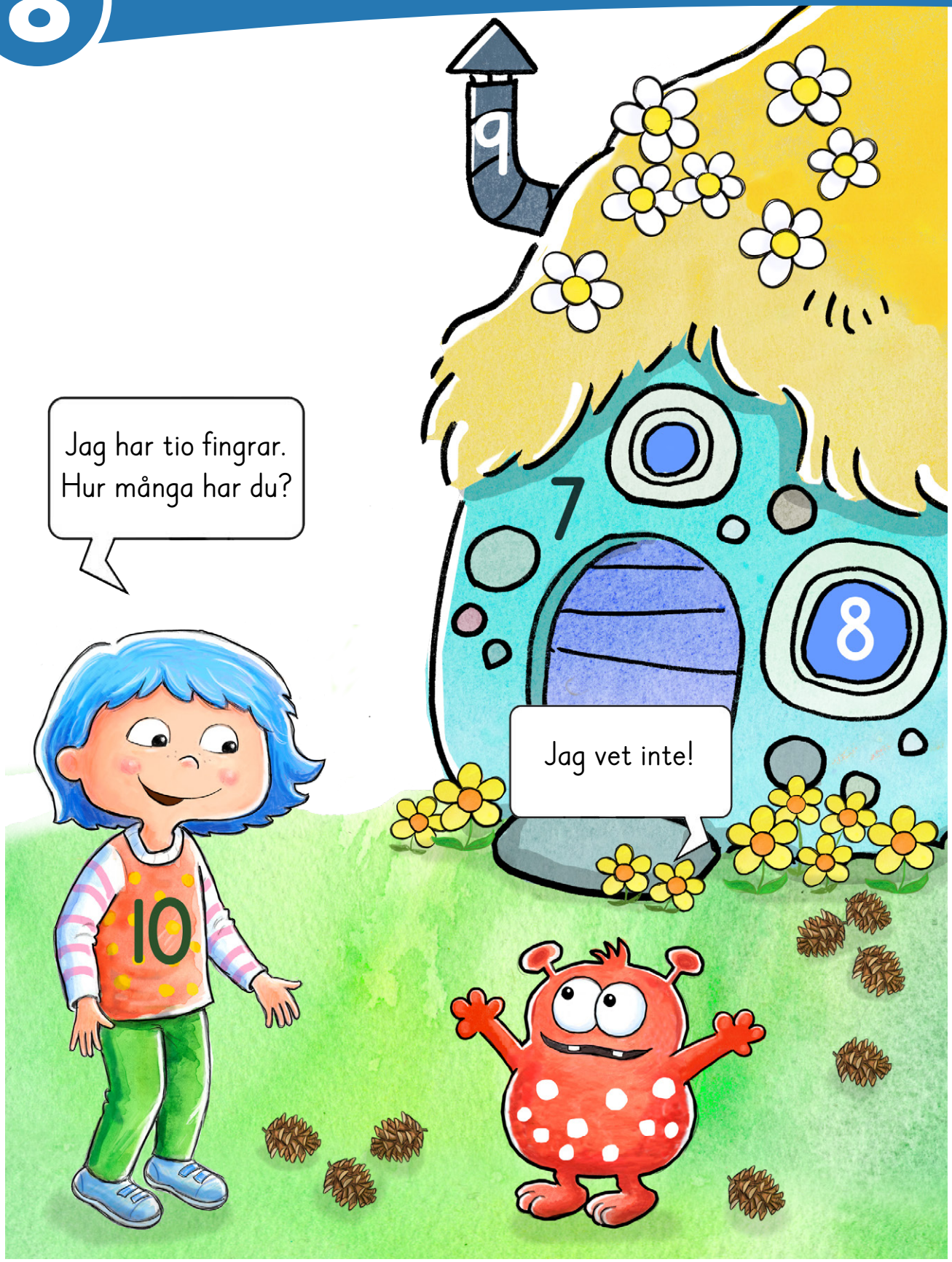

© Skolplus AB. Användande av detta upphovsrättsskyddade material kräver giltig licens för Skolplus.

Talen 7-10

Samtalsbild. Hur många fingrar har filuren? Räkna föremålen, hur många vita blommor, gula blommor och kottar är det? Hitta de gömda talen.

UPPTÄCKTSRESAN Skolplus.se Fk

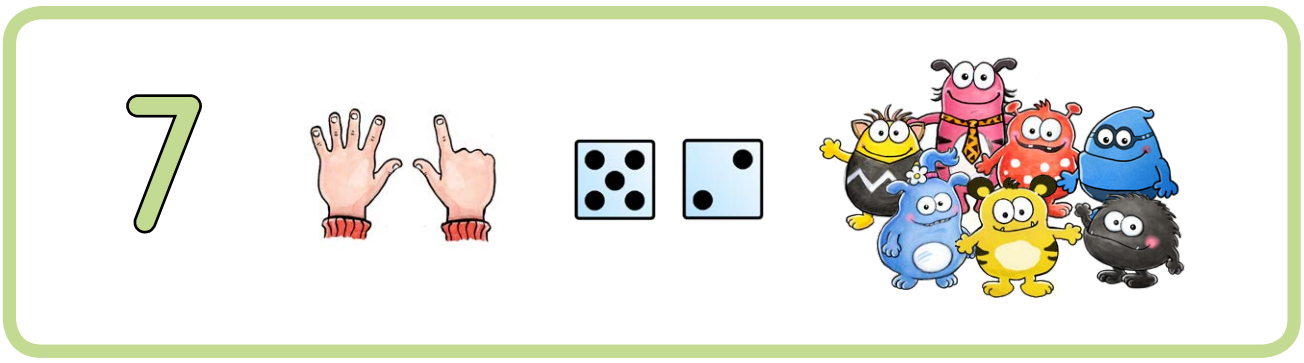

Vilka är 7? Ringa in.

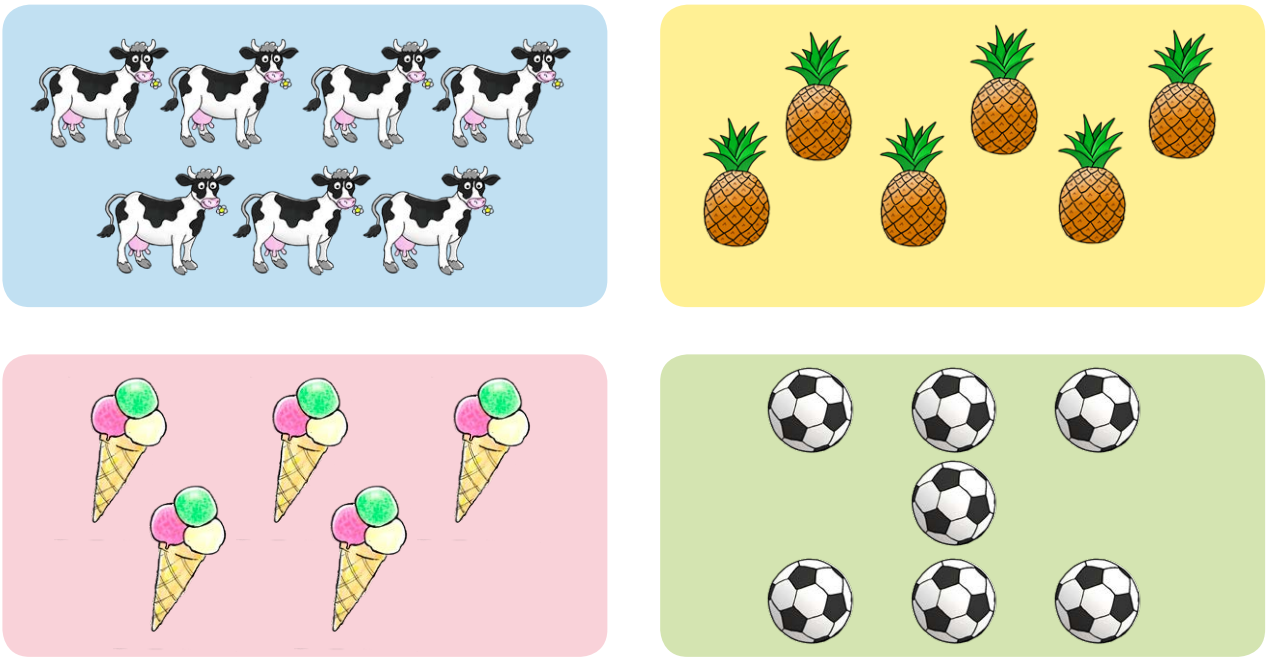

Skriv 7.

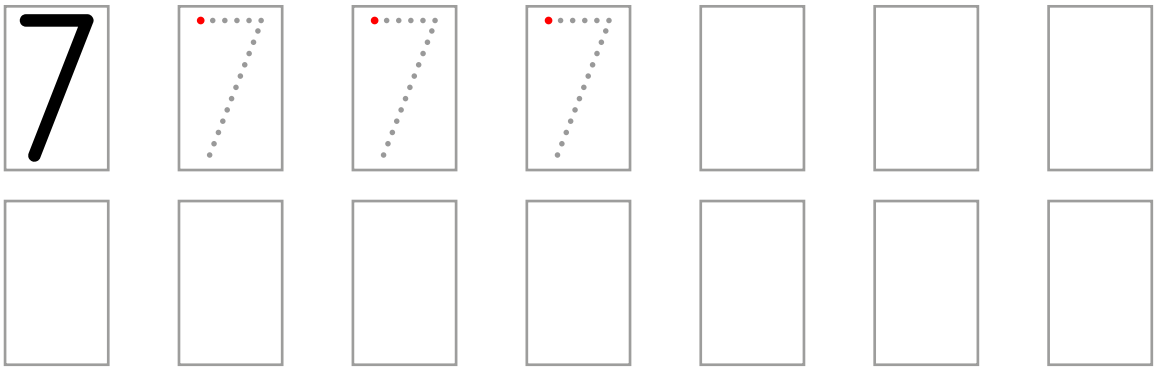

© Skolplus AB. Användande av detta upphovsrättsskyddade material kräver giltig licens för Skolplus.

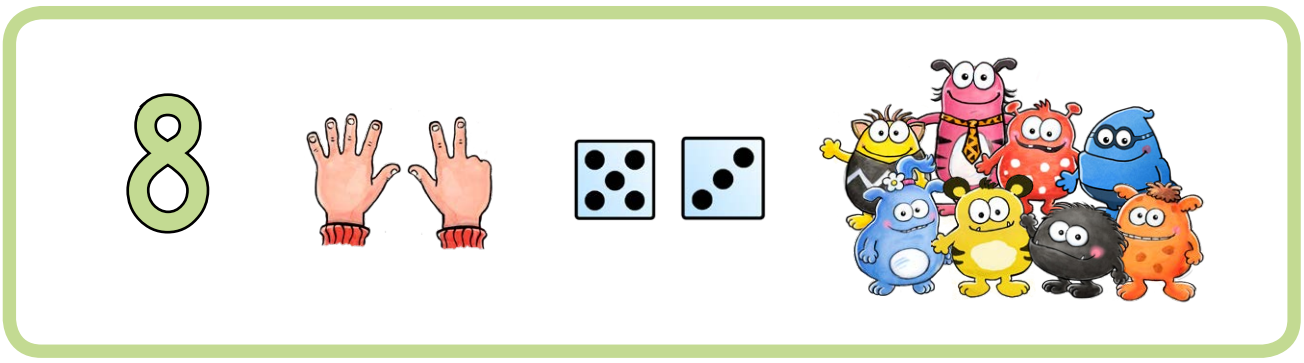

Vilka är 8? Ringa in.

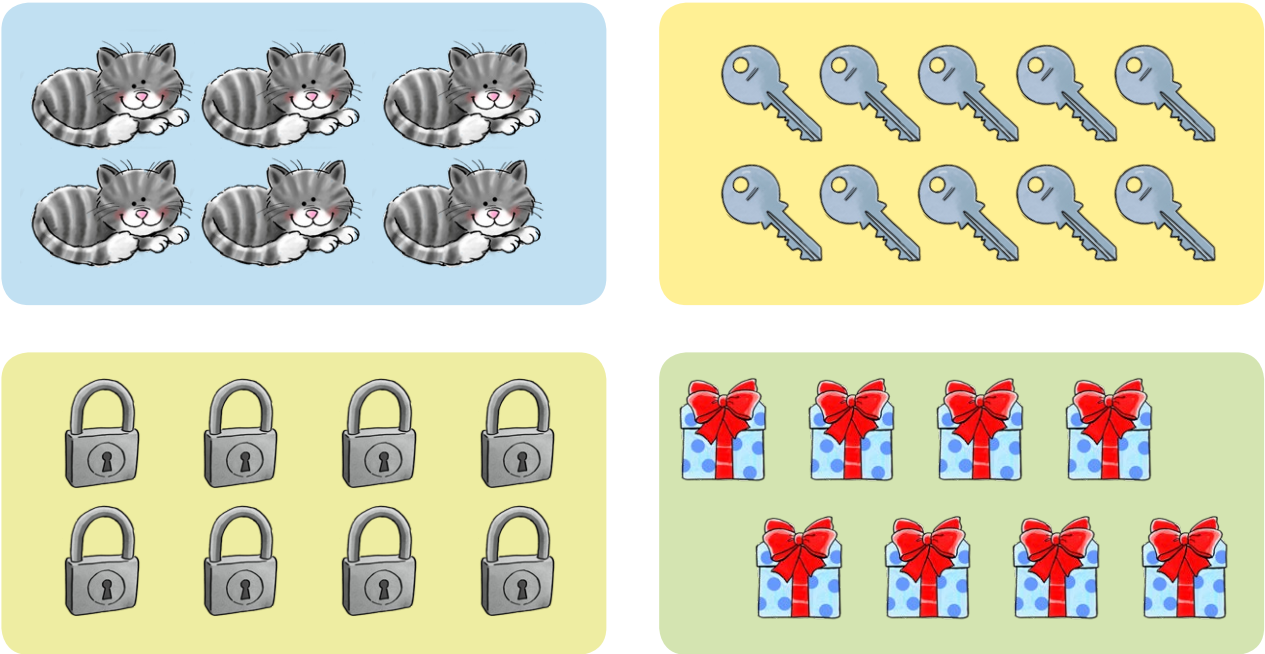

Skriv 8.

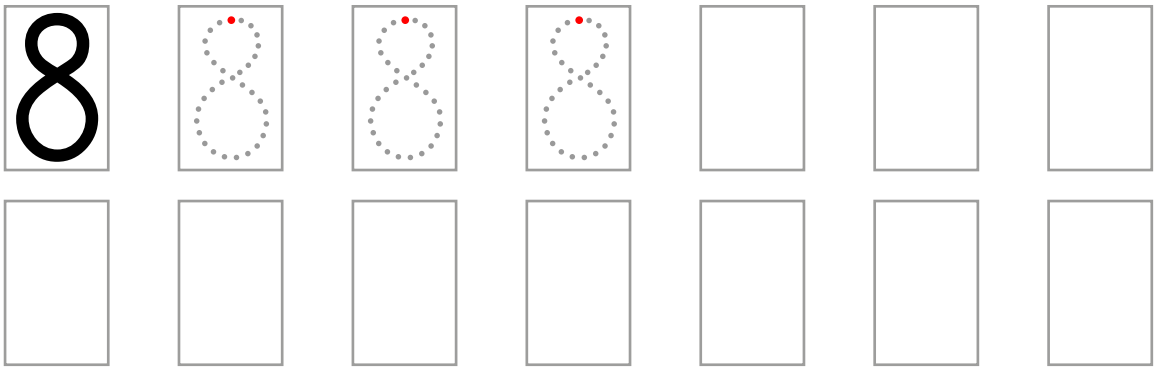

© Skolplus AB. Användande av detta upphovsrättsskyddade material kräver giltig licens för Skolplus.

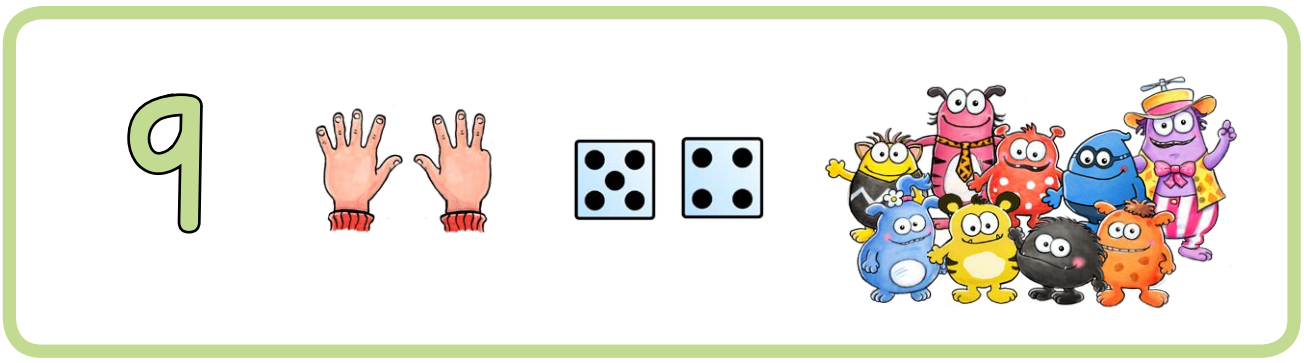

Vilka är 9? Ringa in.

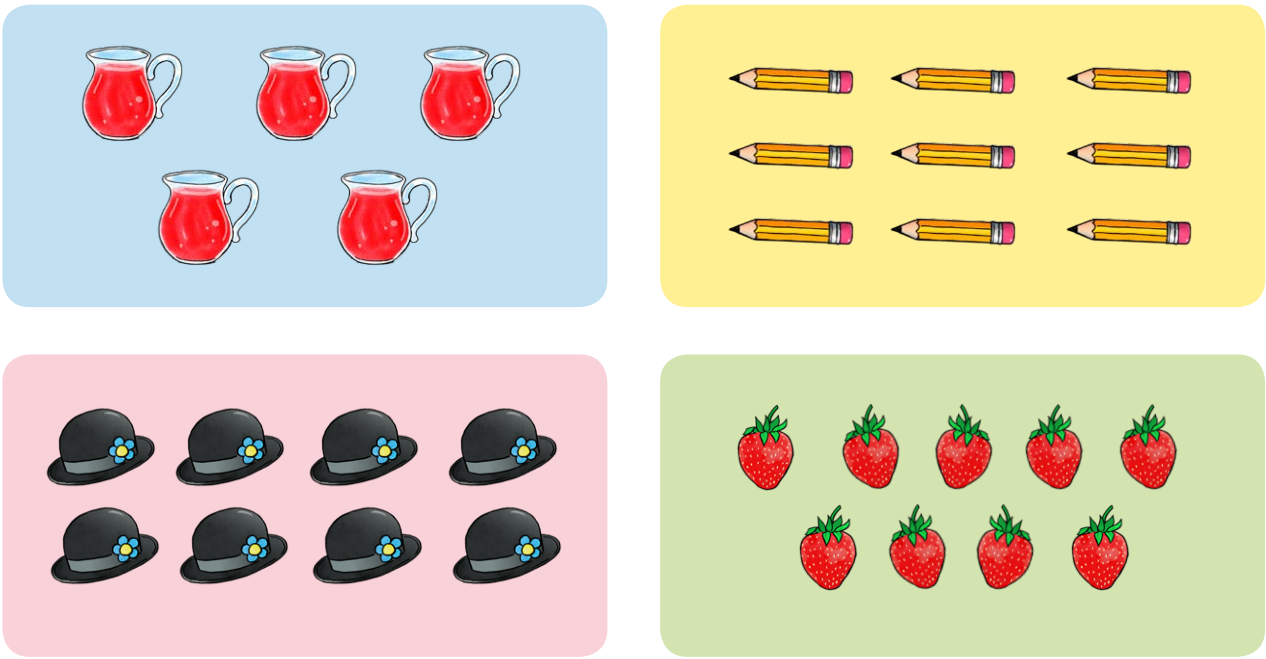

Skriv 9.

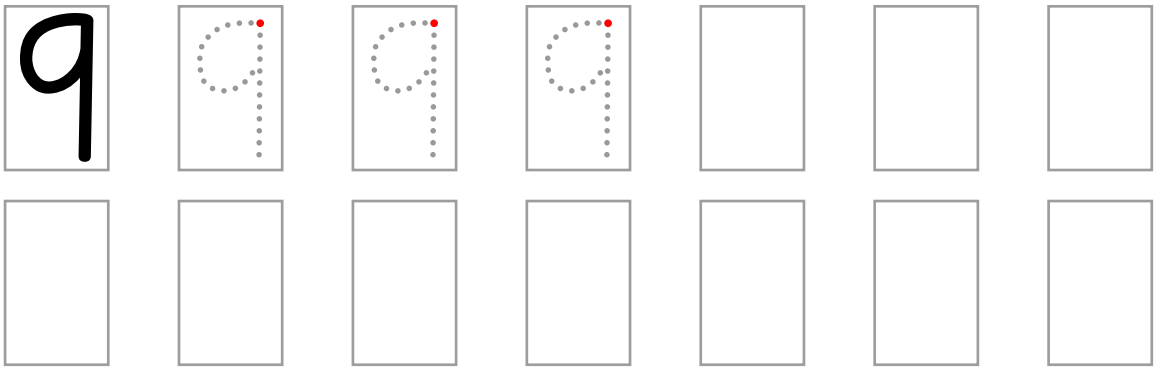

© Skolplus AB. Användande av detta upphovsrättsskyddade material kräver giltig licens för Skolplus.

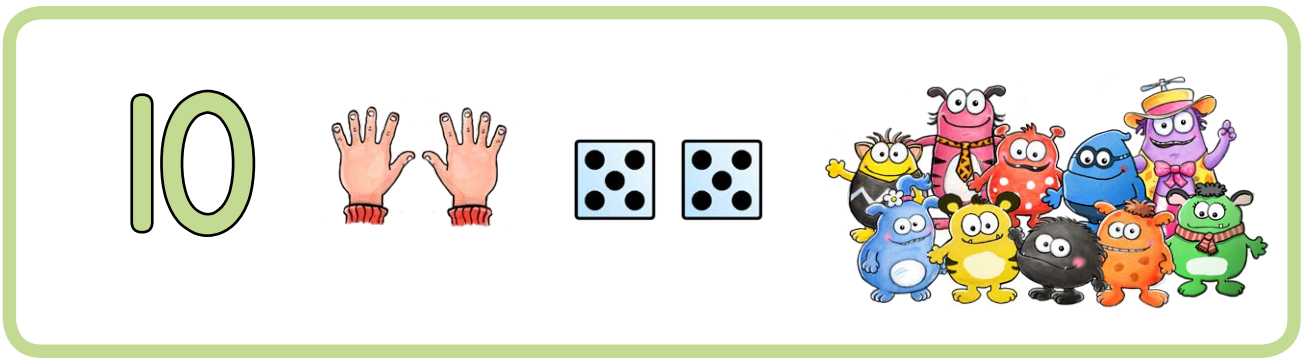

Vilka är 10? Ringa in.

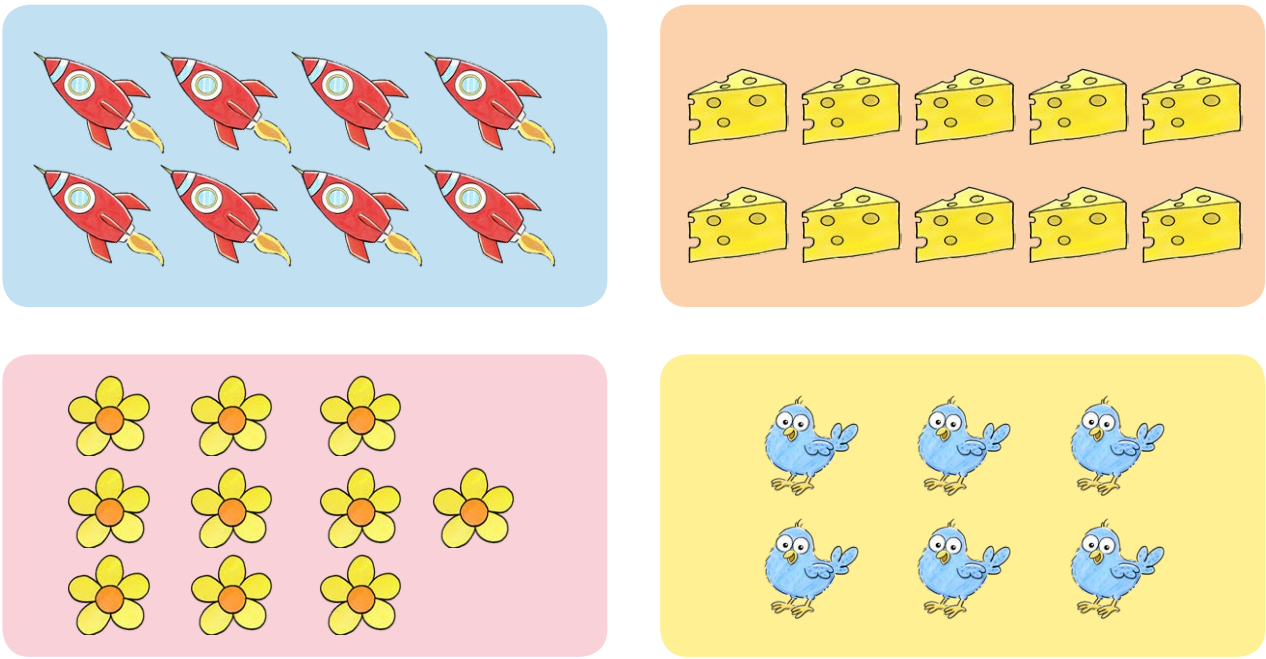

Skriv 10.

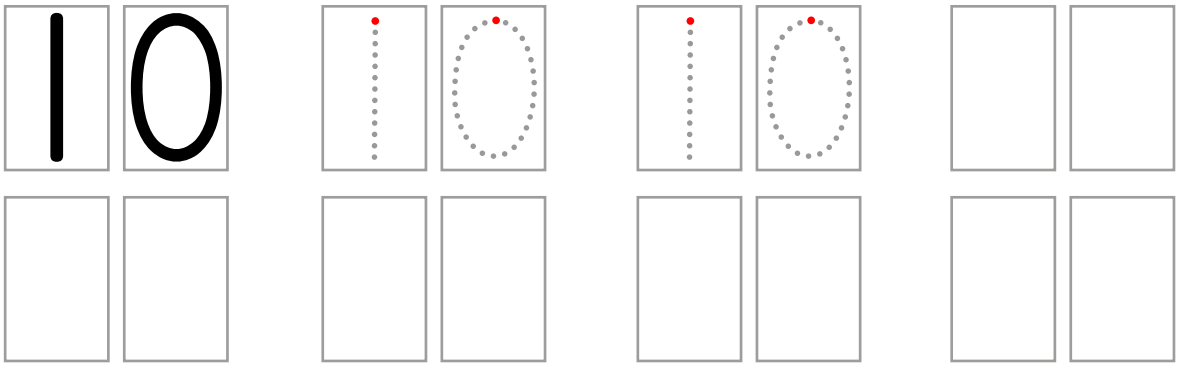

© Skolplus AB. Användande av detta upphovsrättsskyddade material kräver giltig licens för Skolplus.

Gör grupper.

7

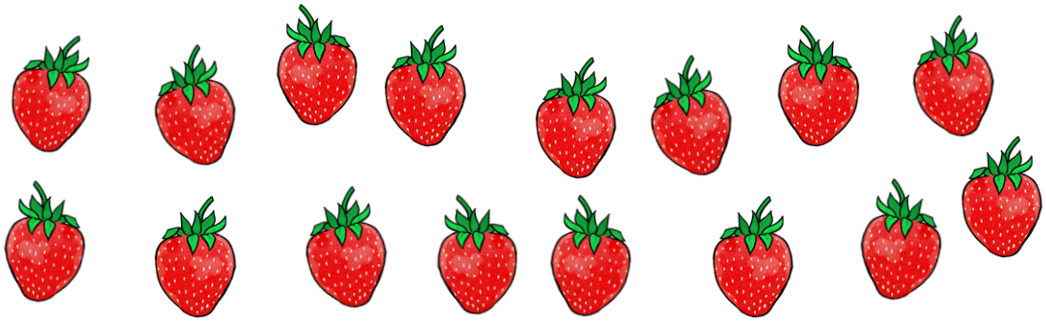

8

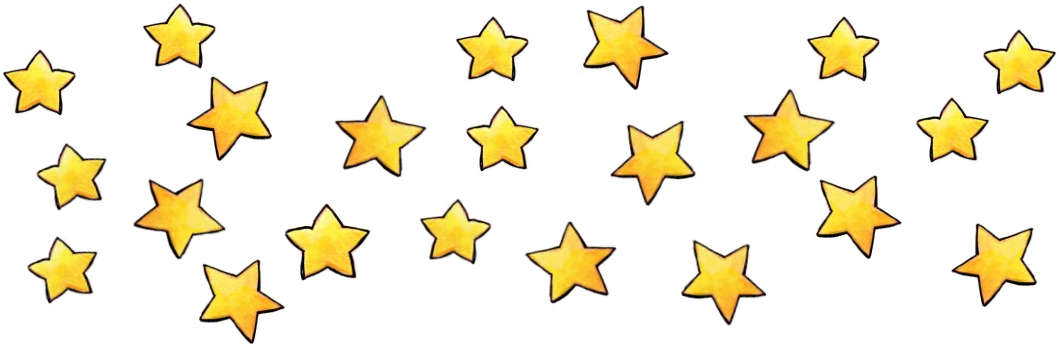

9

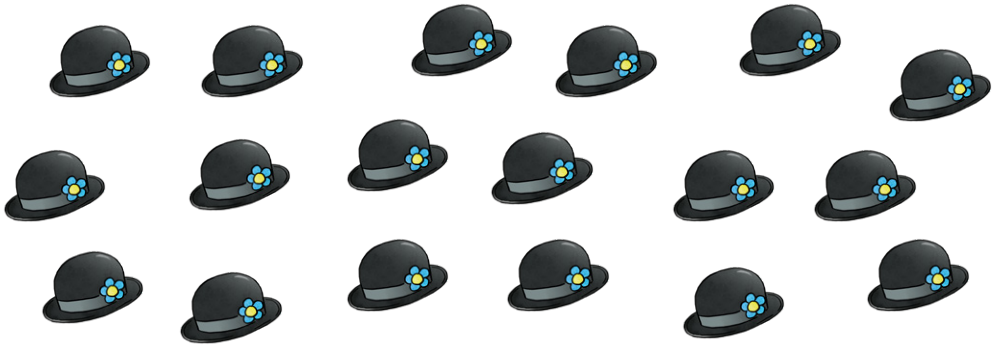

10

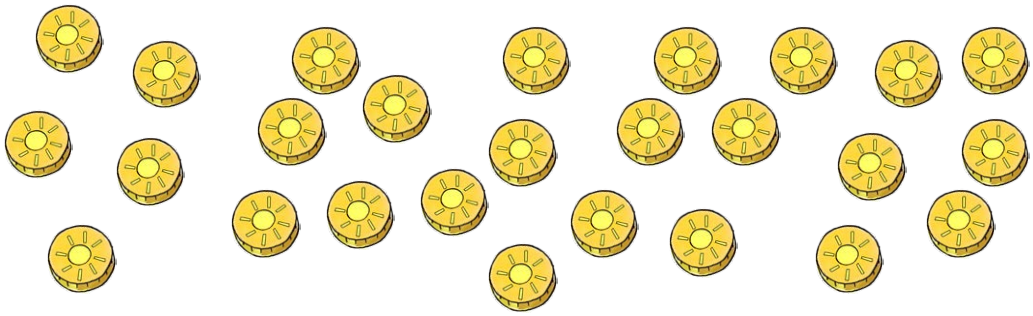

© Skolplus AB. Användande av detta upphovsrättsskyddade material kräver giltig licens för Skolplus.

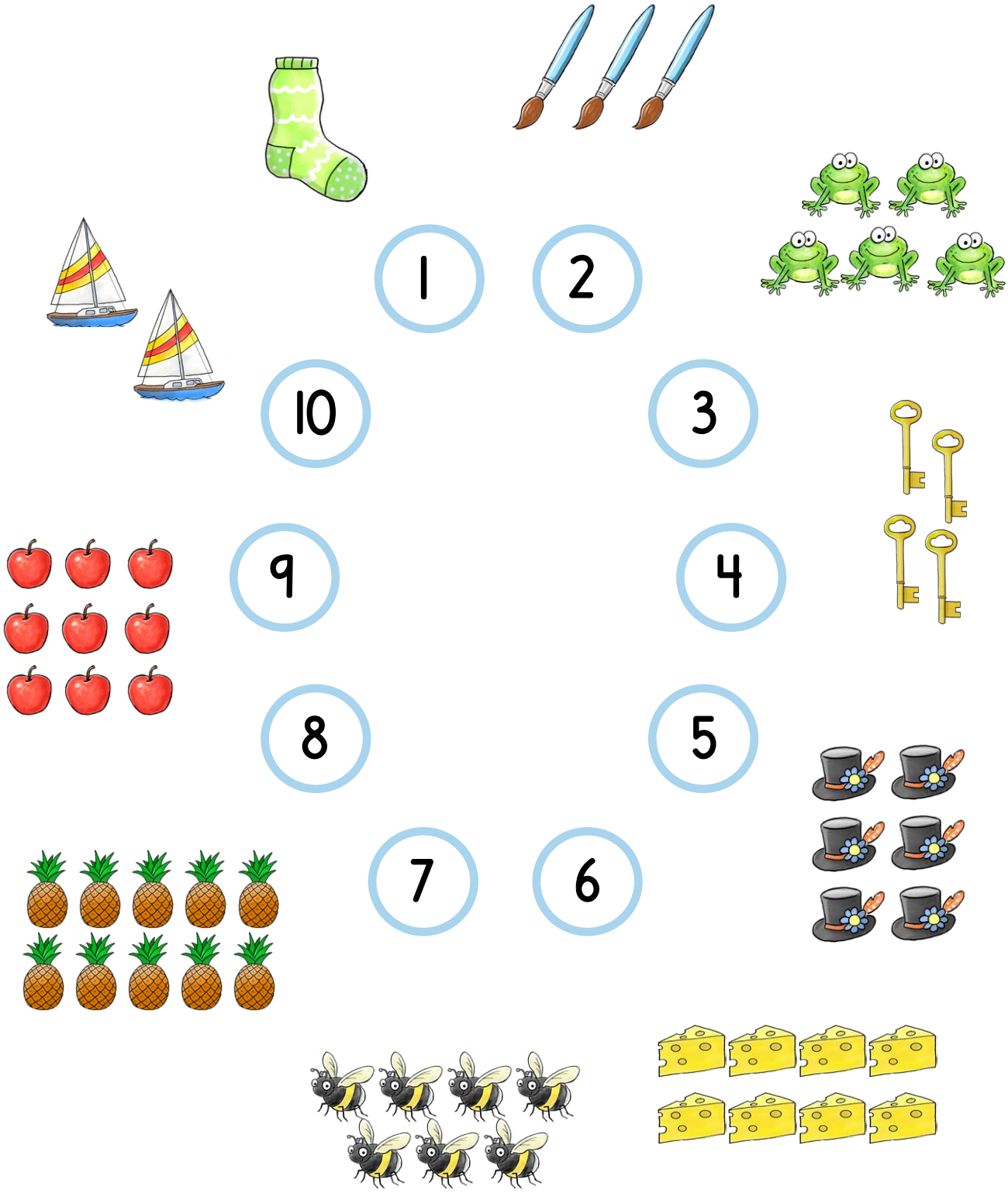

Hur många är det? Dra streck.

© Skolplus AB. Användande av detta upphovsrättsskyddade material kräver giltig licens för Skolplus.

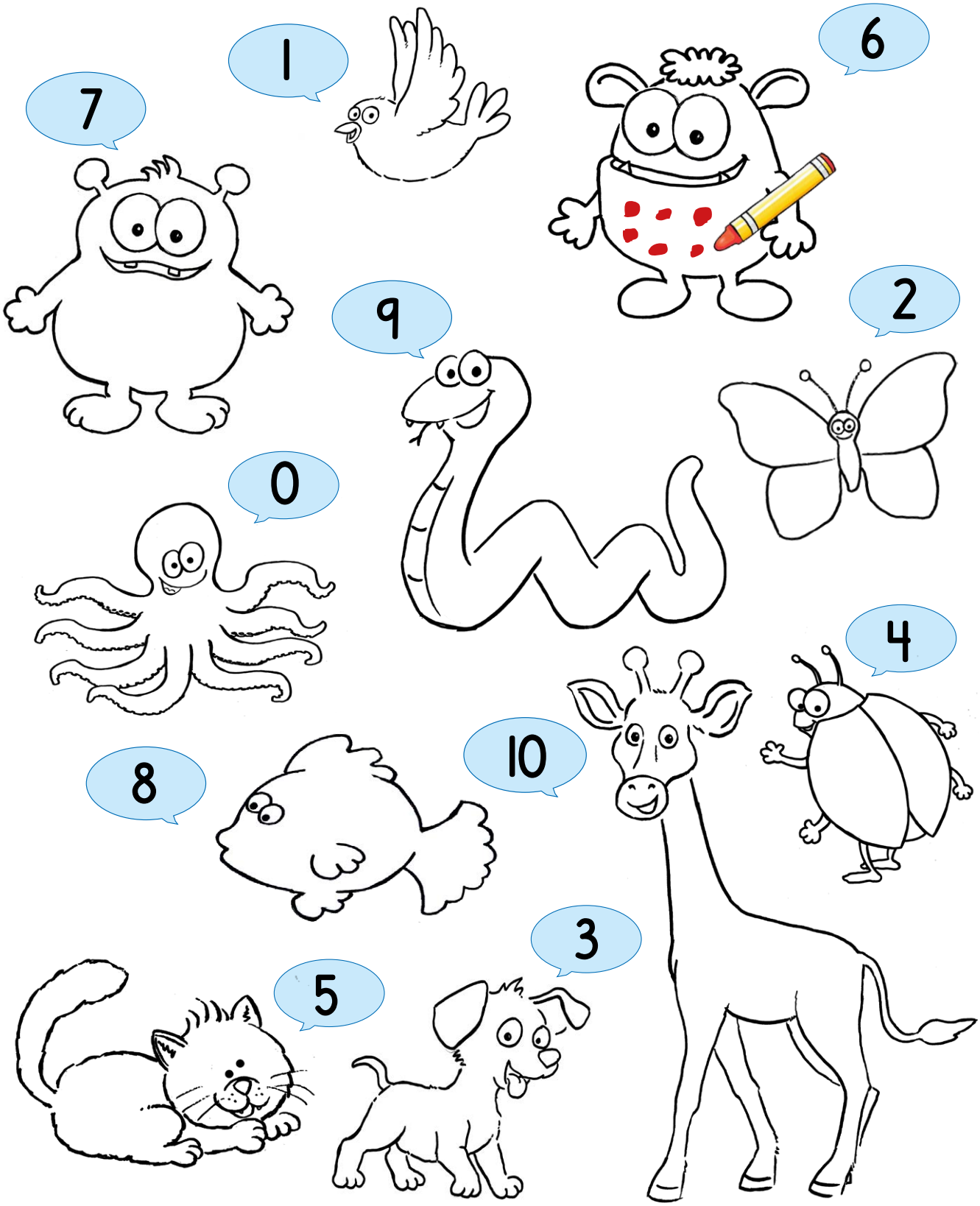

Rita lika många prickar som talet i pratbubblan.

© Skolplus AB. Användande av detta upphovsrättsskyddade material kräver giltig licens för Skolplus.

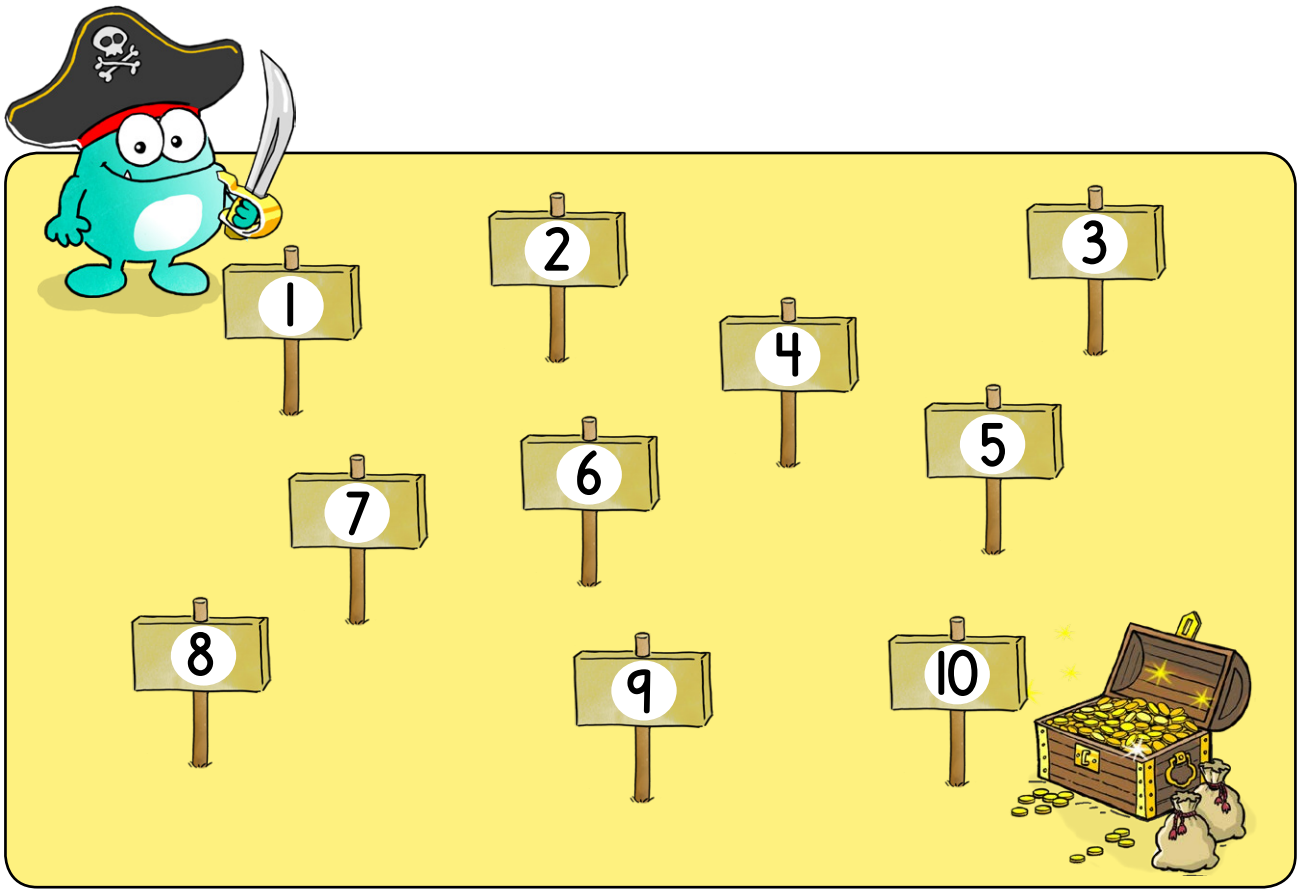

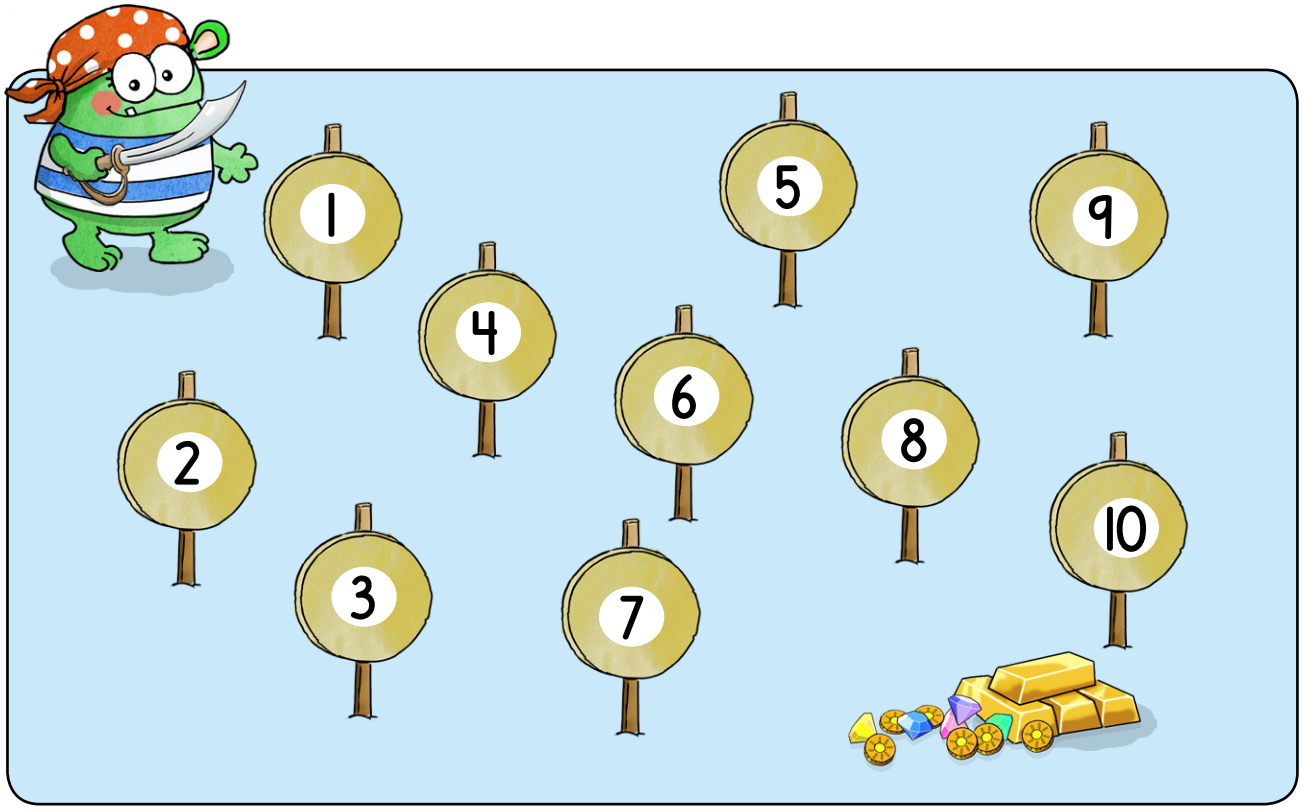

Hitta skatten. Rita vägen från 1 till 10.

© Skolplus AB. Användande av detta upphovsrättsskyddade material kräver giltig licens för Skolplus.

Äpplena är röda eller gula. Måla på olika sätt.
Hur många är det av varje färg?

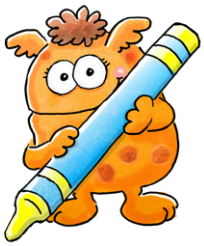

1 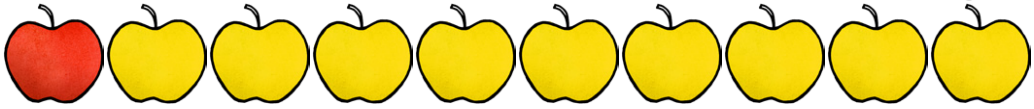 9

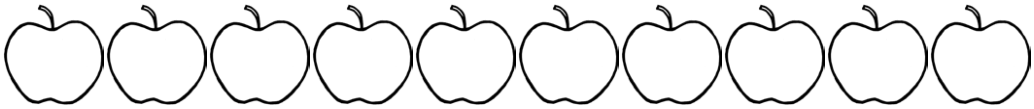

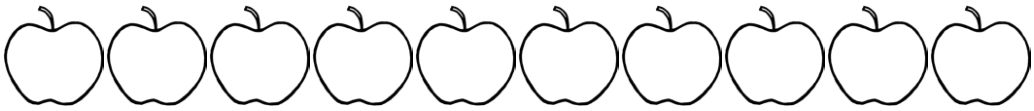

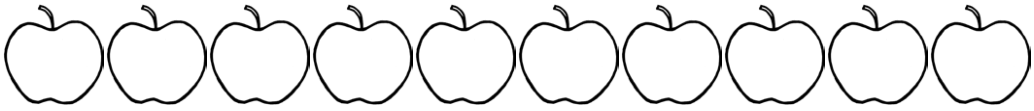

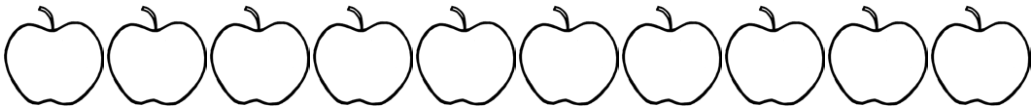

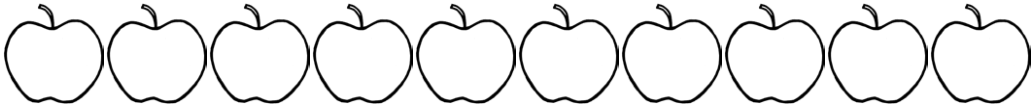

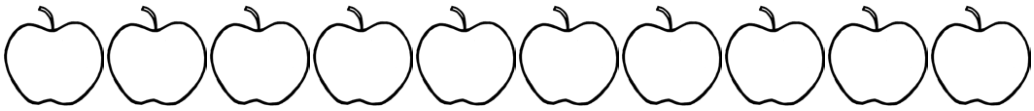

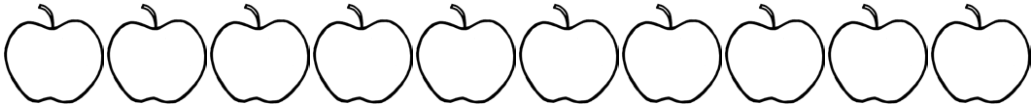

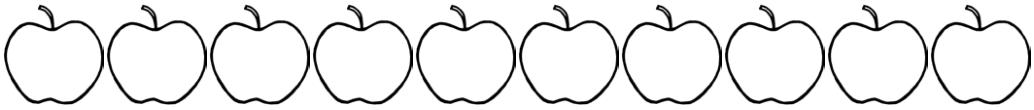

© Skolplus AB. Användande av detta upphovsrättsskyddade material kräver giltig licens för Skolplus.

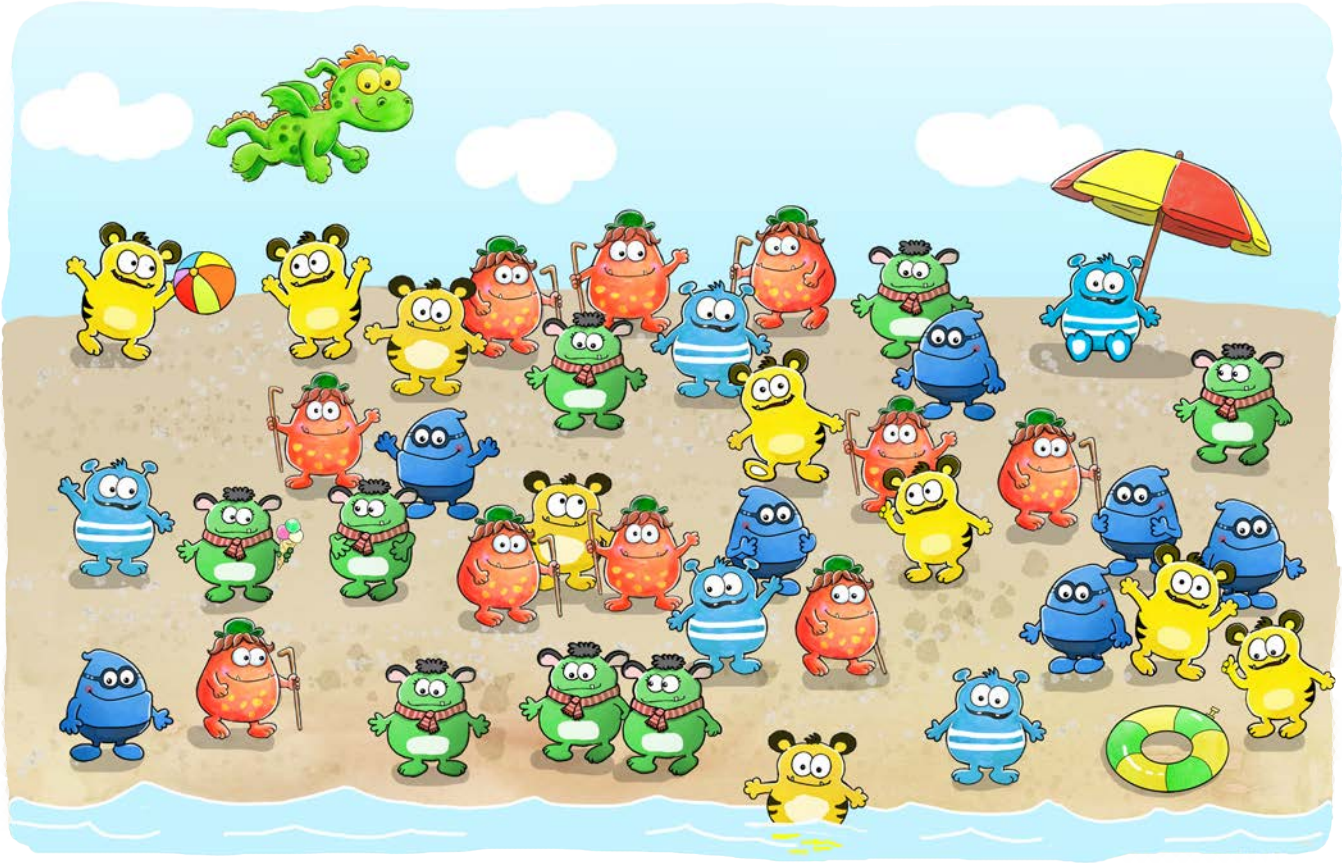

Räkna på bilden. Måla lika många rutor. Skriv antalet.

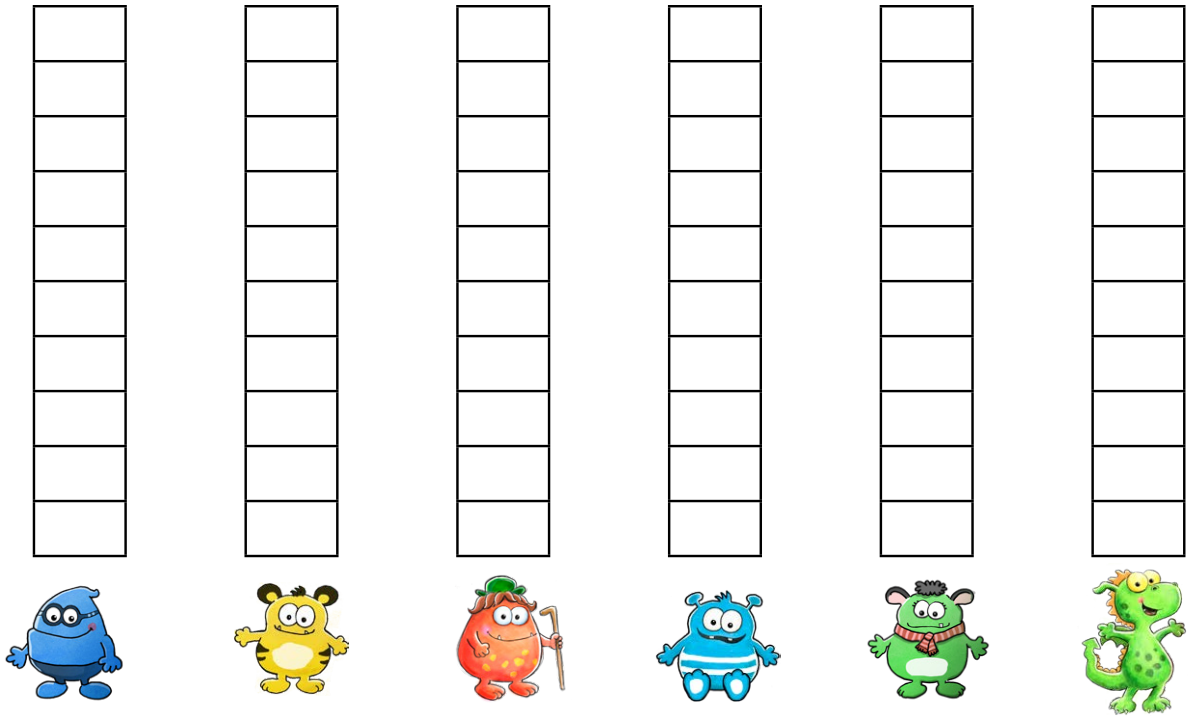

© Skolplus AB. Användande av detta upphovsrättsskyddade material kräver giltig licens för Skolplus.