


Matte+

Träna mera



Addition 0-20 utan övergång

Tjugokamrater



Addition

Namn:

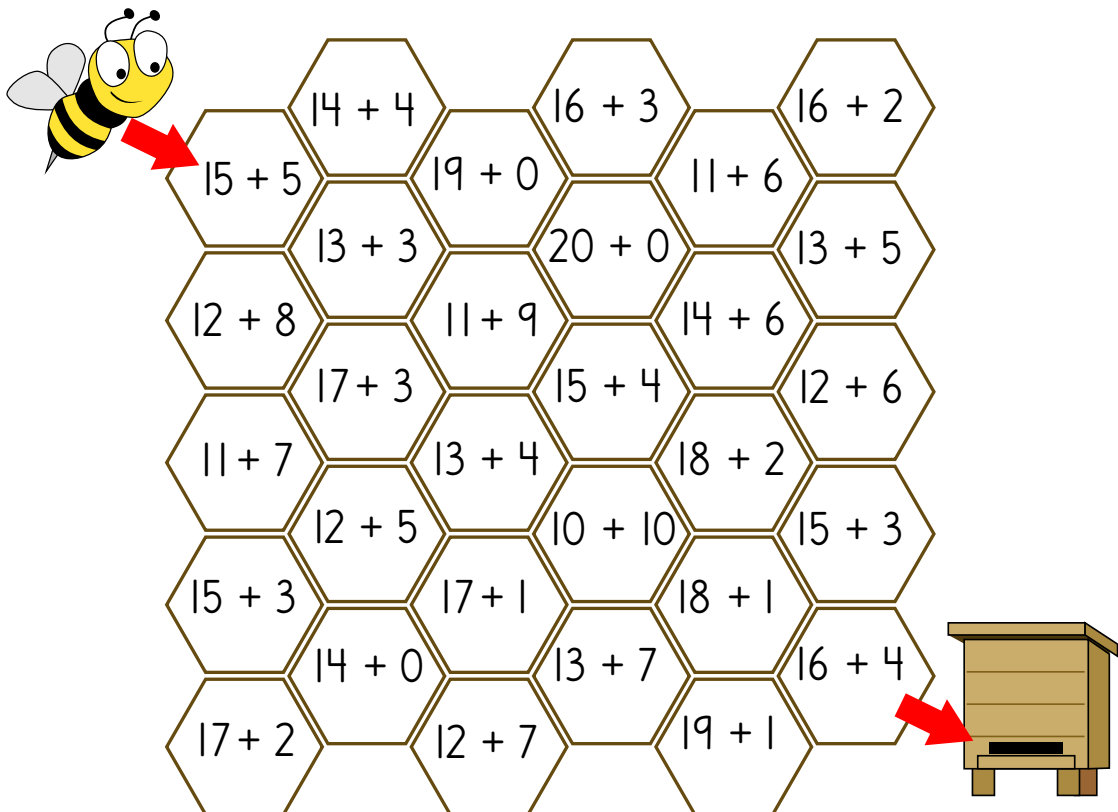
Upphovsrätten till materialet tillhör Skolplus AB och respektive upphovsman. Materialet kan användas i den egna interna verksamheten under förutsättning att man har en licens för Skolplus. Se vår webbsida skolplus.se för priser. Materialet får ej spridas vidare på till exempel internet.



Hitta tjugokamraterna. Dra streck.

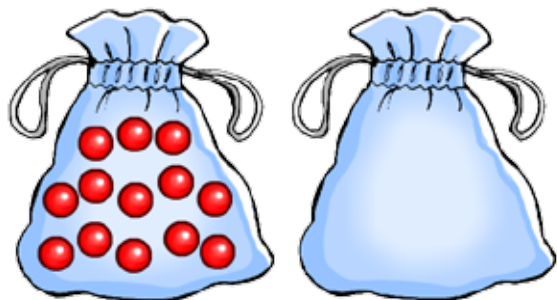


Biet får bara flyga där summan är 20. Färglägg vägen till kupan.

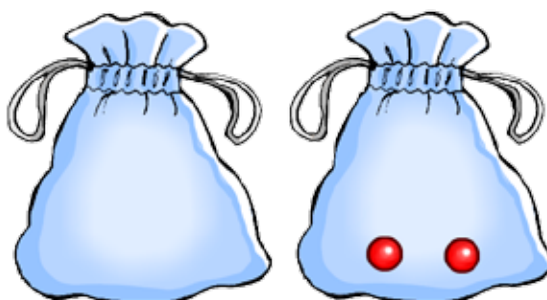




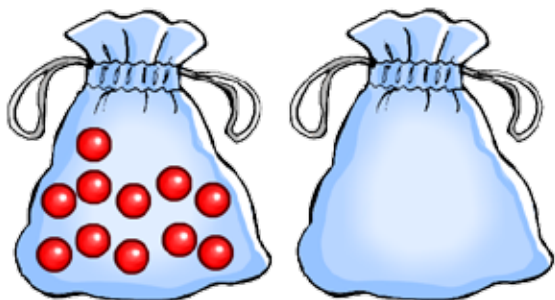
Rita kulor så additionen stämmer. Skriv talet som saknas.



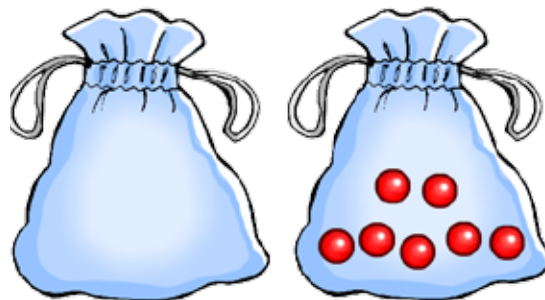
$$13 + \underline{\quad} = 16$$



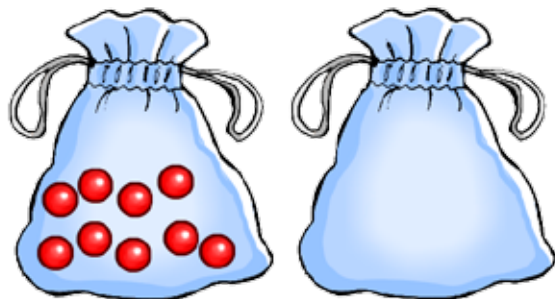
$$\underline{\quad} + 2 = 12$$



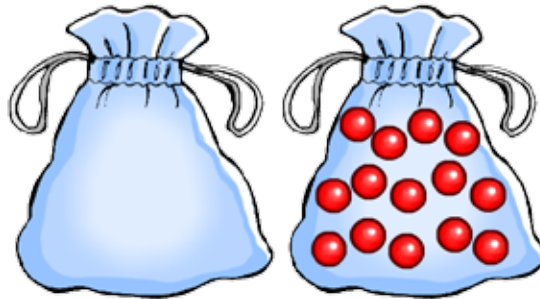
$$11 + \underline{\quad} = 15$$



$$\underline{\quad} + 7 = 19$$



$$9 + \underline{\quad} = 20$$











$$\underline{\quad} + 14 = 20$$



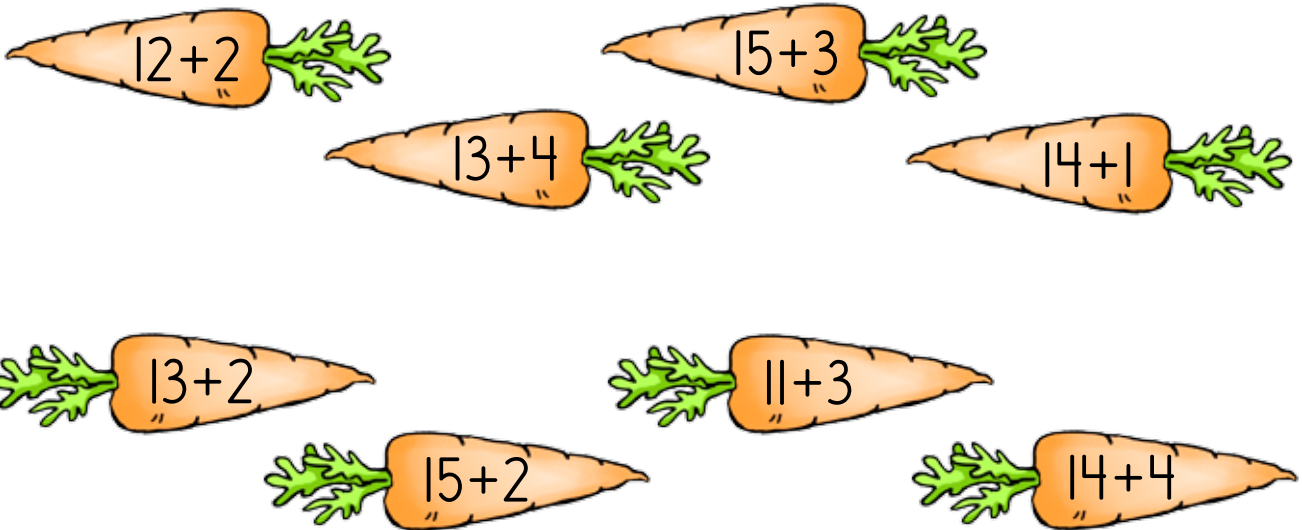
Addition 0-20 utan övergång • balansvågen

Det väger lika mycket på båda sidor. Skriv talet som saknas på vikten.






Dra streck mellan morötterna som har samma summa.

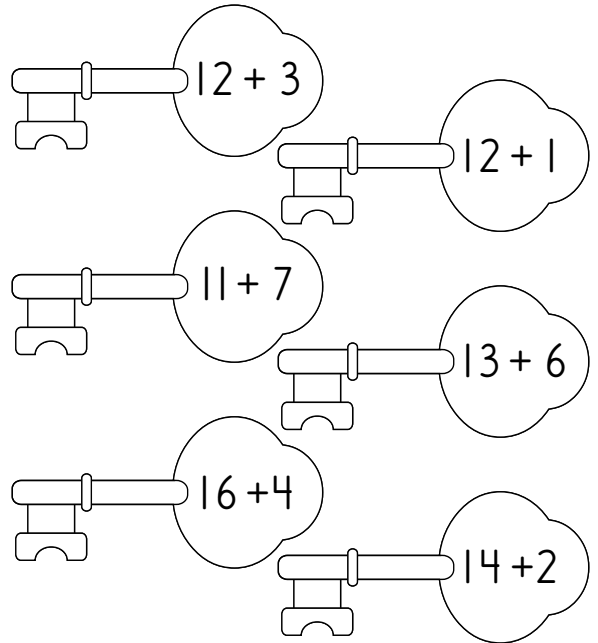
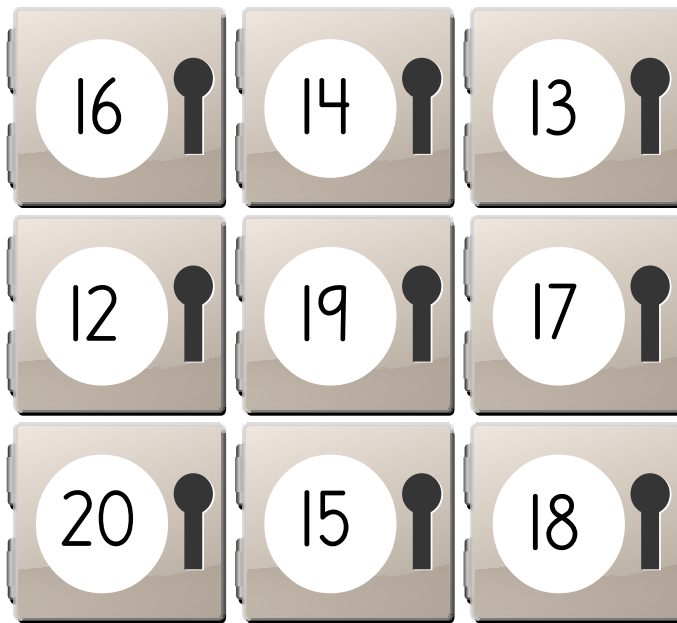


Hjälp kaninen att hoppa över ån. Måla stenarna med rätt summa grå.





Vilken nyckel passar? Måla i samma färg.



Vakten har 15 nycklar. Han får 3 nycklar till.



Hur många nycklar har han då?



Den ena tjuven öppnar 12 dörrar. Den andra tjuven öppnar 5 dörrar.

Hur många dörrar öppnar de tillsammans?





Hur mycket ska du betala?

_____ + _____ = _____ kr

_____ + _____ = _____ kr

_____ + _____ = _____ kr

_____ + _____ = _____ kr

_____ + _____ = _____ kr

_____ + _____ = _____ kr