Skolplus.se

# Matte+

Träna mera

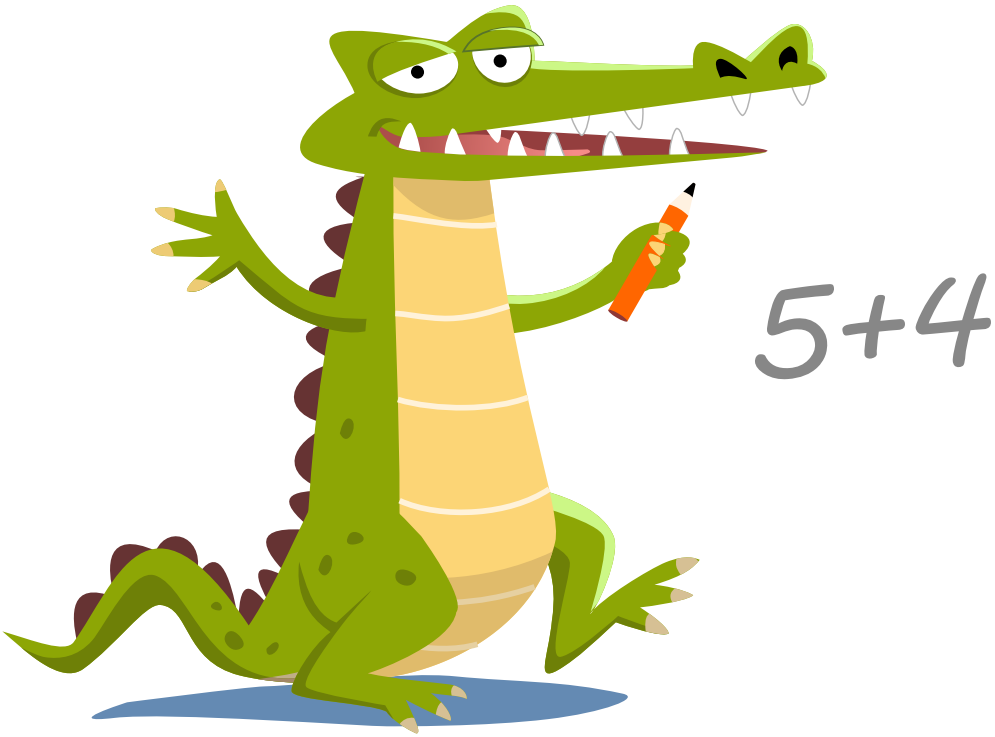


## Addition 0-10

Talkamrater till talen 6-10
Lika och inte lika
Tallinjen
Addition

Namn: .....

Upphovsrätten till materialet tillhör Skolplus AB och respektive upphovsman. Materialet kan användas i den egna interna verksamheten under förutsättning att man har en licens för Skolplus. Se vår webbsida skolplus.se för priser. Materialet får ej spridas vidare på till exempel internet.

Av Sara Bergroth och Skolplus AB

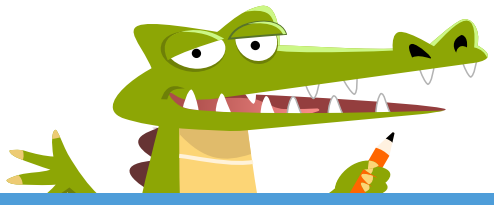

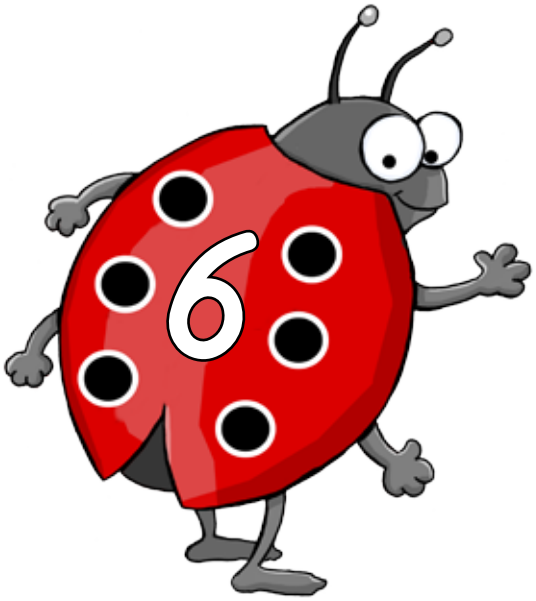

Hitta talkamraterna till talet 6.

3 + _____

5 + _____

6 + _____

2 + _____

1 + _____

4 + _____

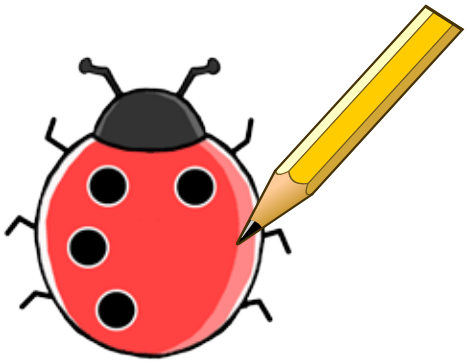

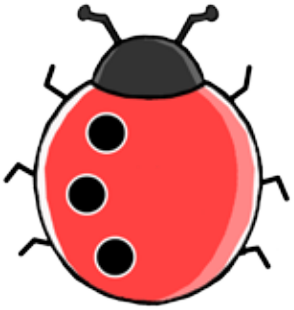

Det ska vara 6 prickar på nyckelpigorna. Rita prickar så att det stämmer.
Skriv additionen.

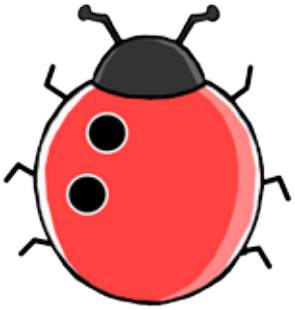

4 + _____ = 6

_____ + _____ = 6

_____ + _____ = 6

©Sara Bergroth och Skolplus AB. Användande av detta upphovsrättsskyddade material kräver giltig licens för Skolplus.

Hitta talkamraterna till talet 7.

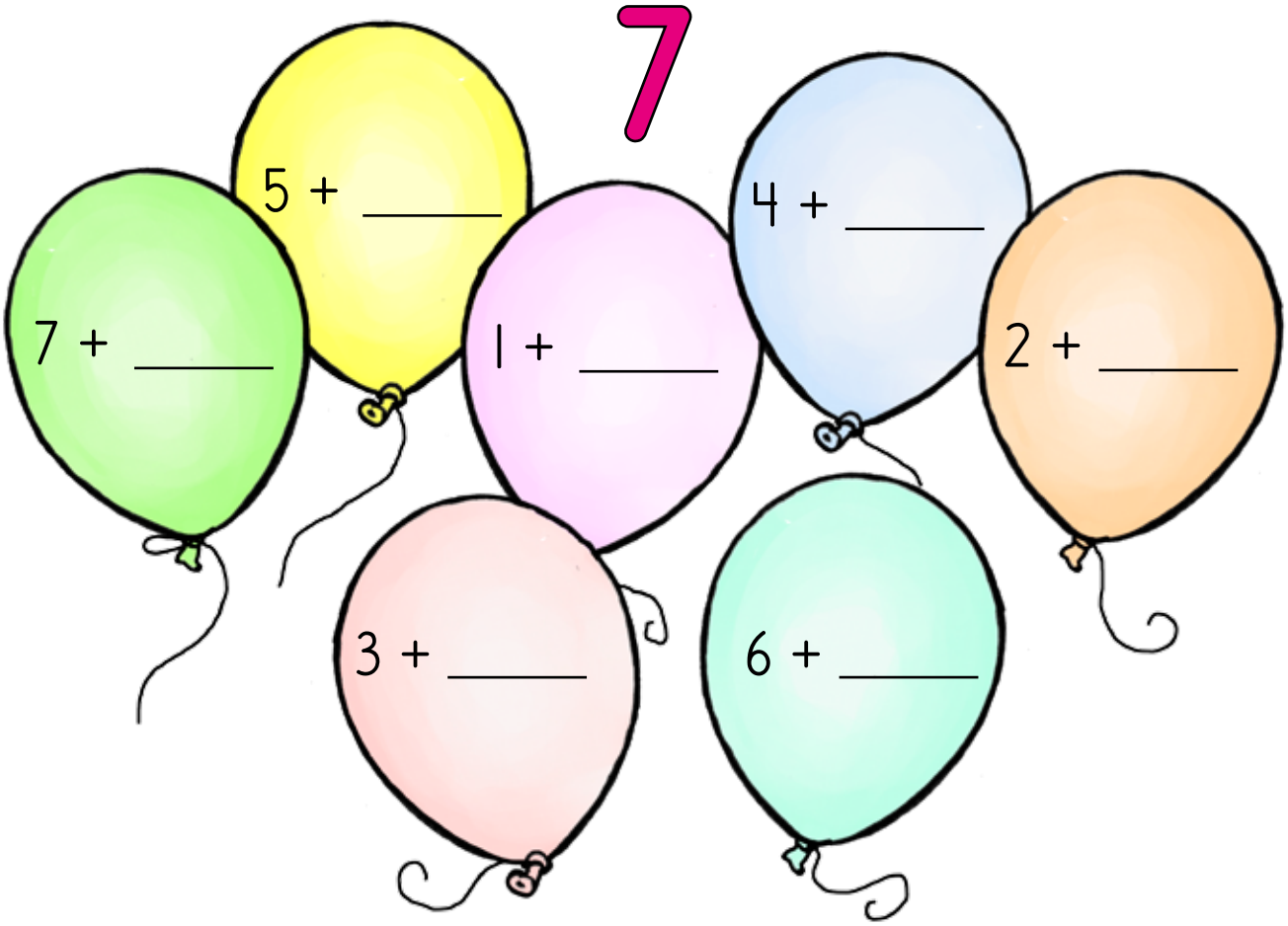


Para ihop ballongerna genom att måla i samma färg. Summan ska vara 7.

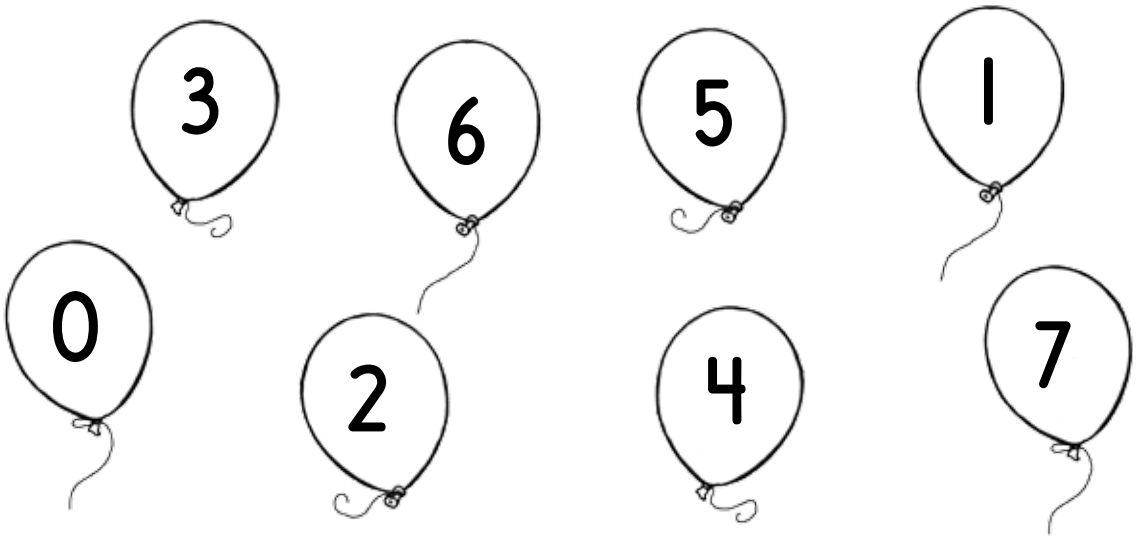


©Sara Bergroth och Skolplus AB. Användande av detta upphovsrättsskyddade material kräver giltig licens för Skolplus.

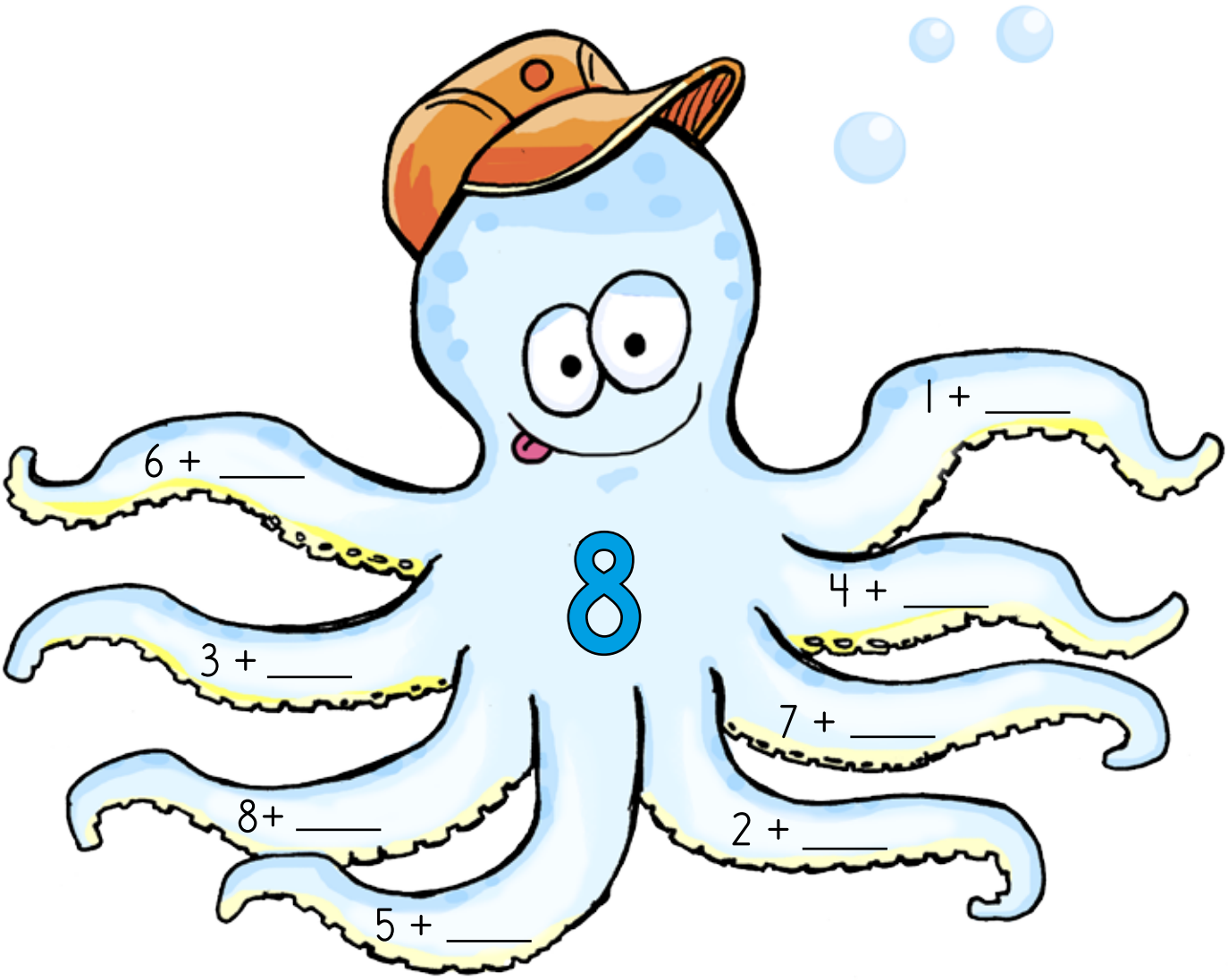

Hitta talkamraterna till talet 8.

Det finns 8 bläckfiskungar. Hur många har gömt sig?

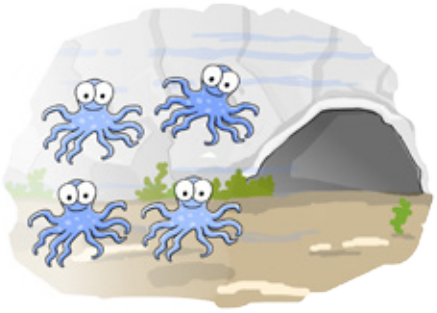

_____ stycken

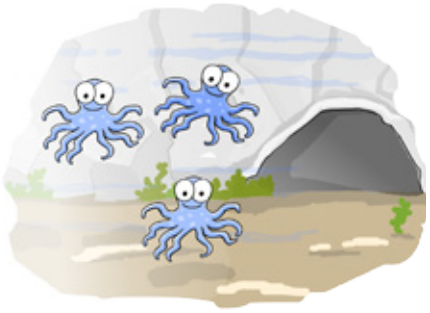

_____ stycken

©Sara Bergroth och Skolplus AB. Användande av detta upphovsrättsskyddade material kräver giltig licens för Skolplus.

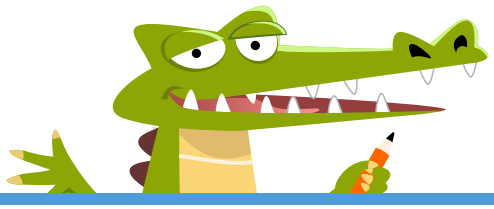



Hitta talkamraterna till talet 9.

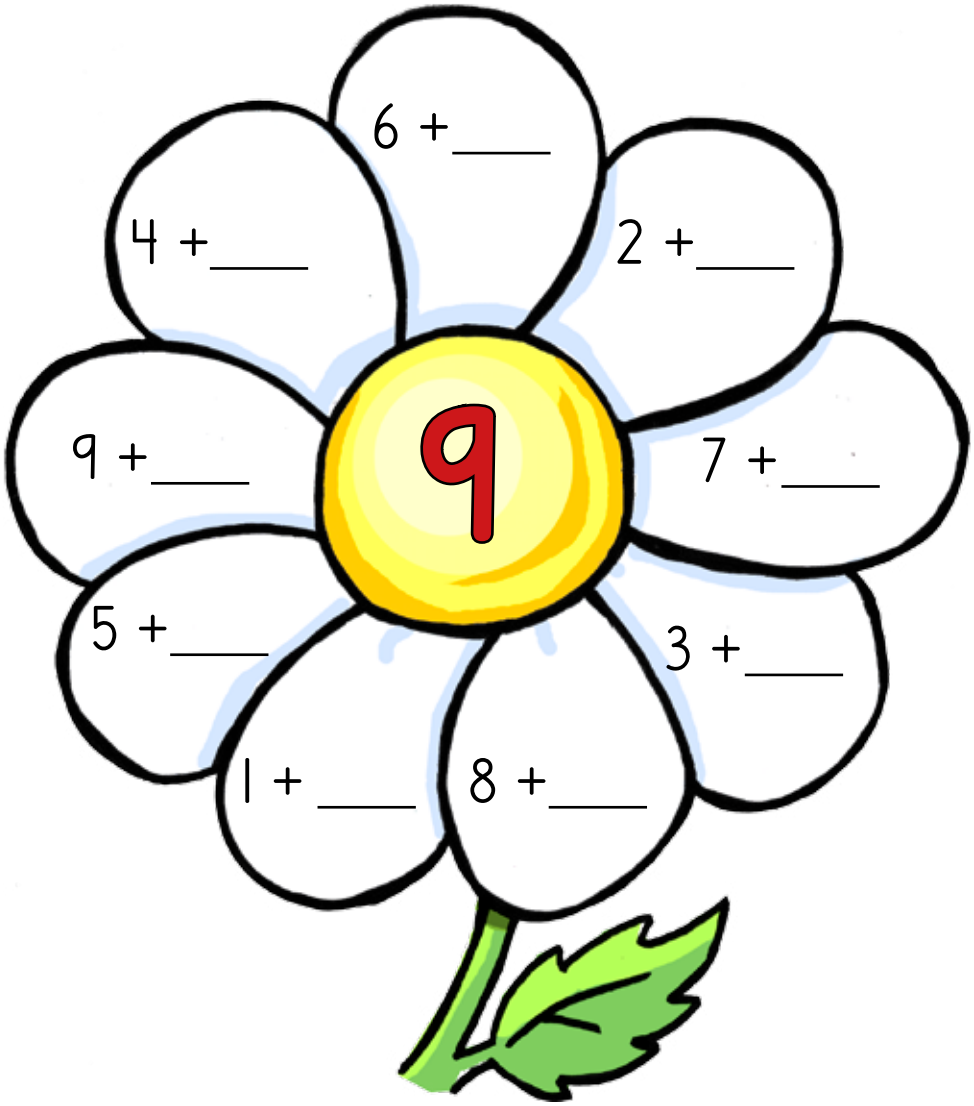


Det ska vara 9 blommor i buketten. Hur många saknas?

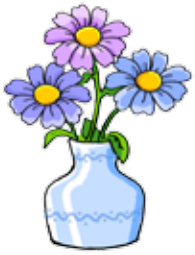

_____ stycken

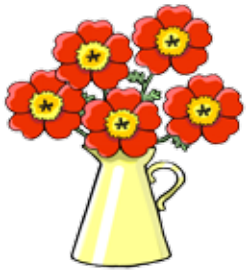

_____ stycken

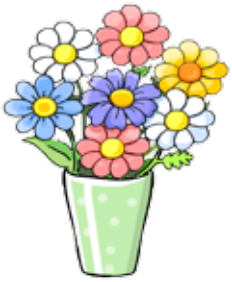

_____ stycken

©Sara Bergroth och Skolplus AB. Användande av detta upphovsrättsskyddade material kräver giltig licens för Skolplus.

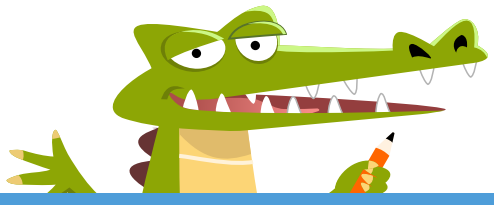



Hjälp musen till osten. Du får bara gå på summan 10.

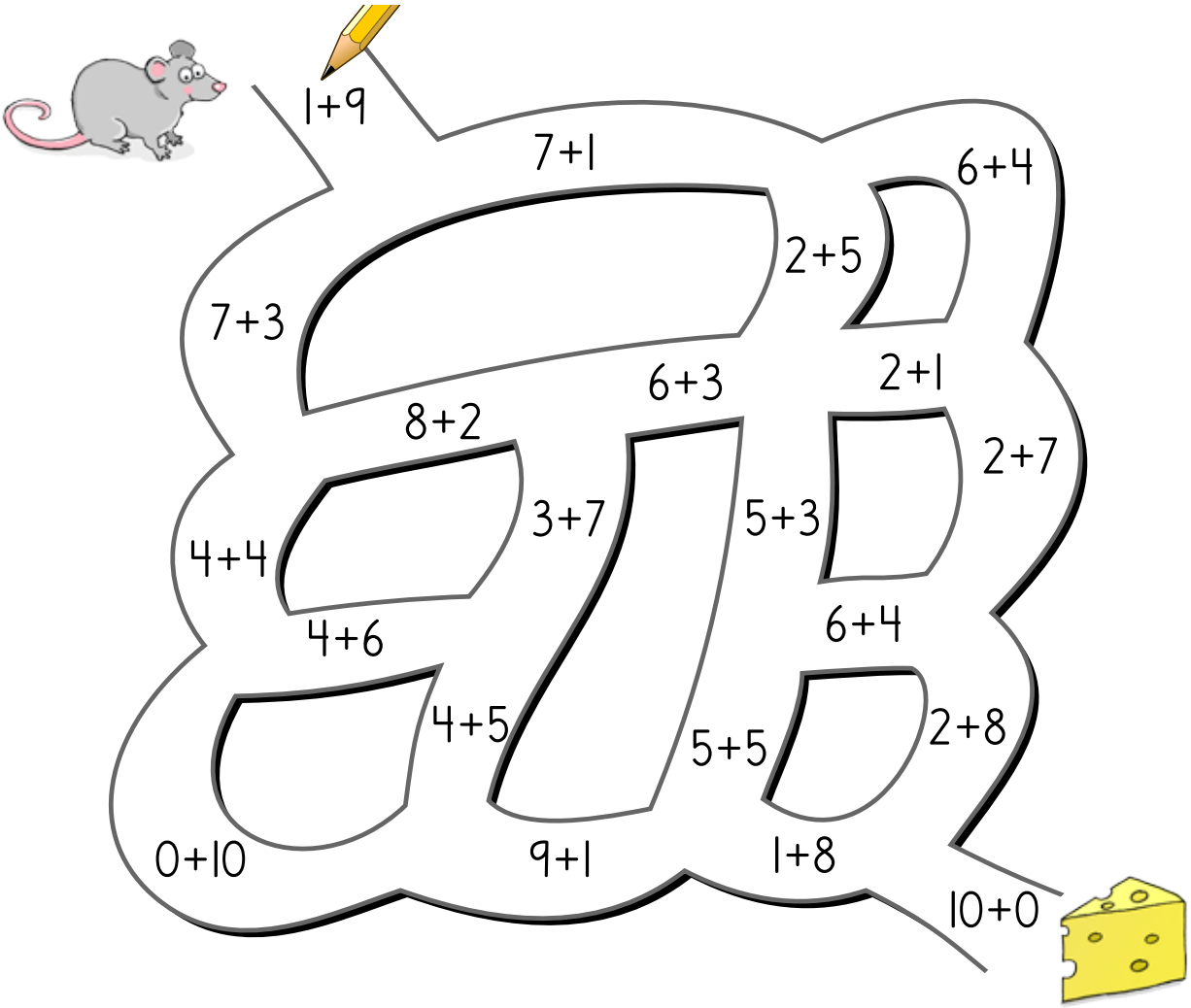


Apan vill ha 10 bananer. Hur många saknas? Rita.

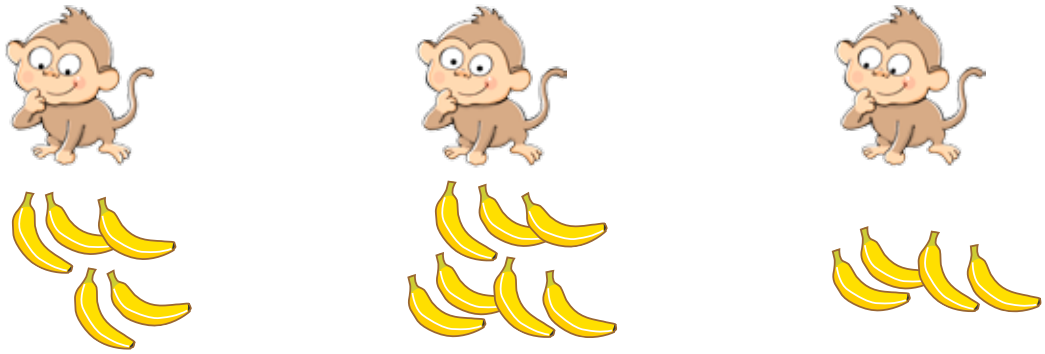

©Sara Bergroth och Skolplus AB. Användande av detta upphovsrättsskyddade material kräver giltig licens för Skolplus.

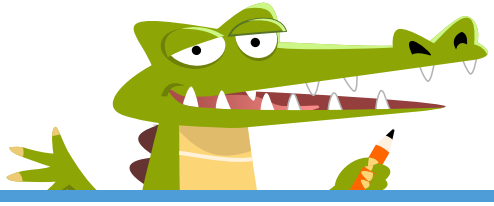

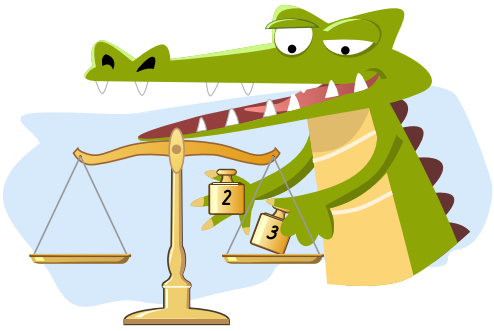

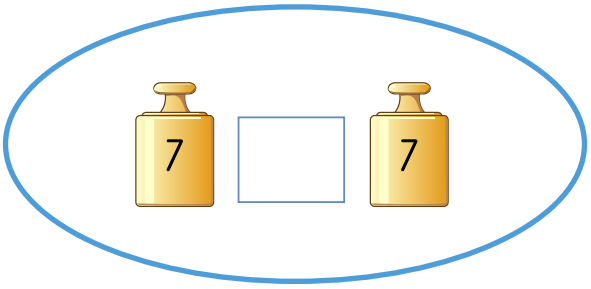

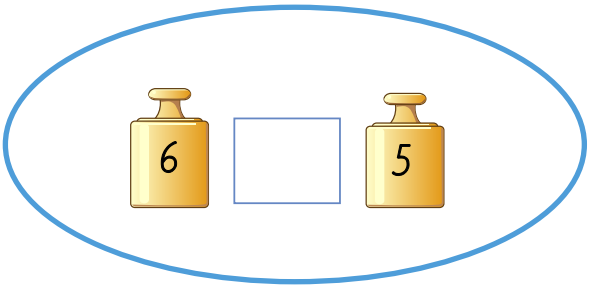

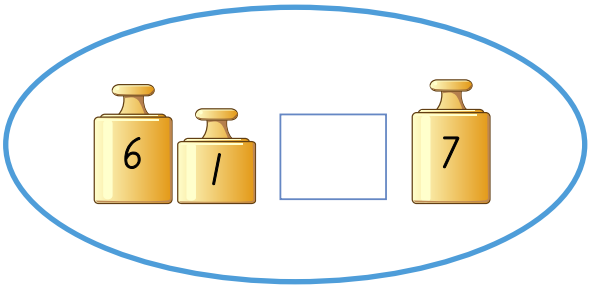

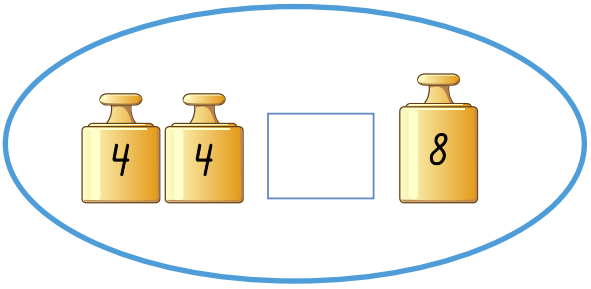

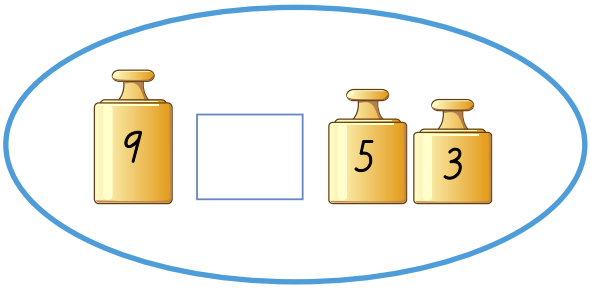

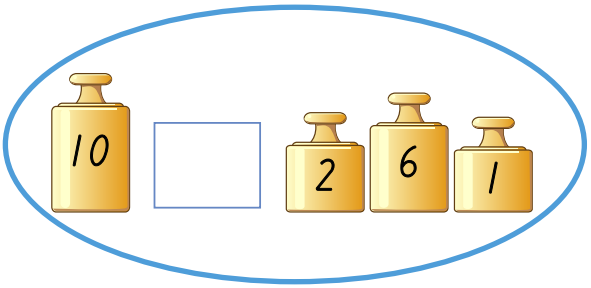

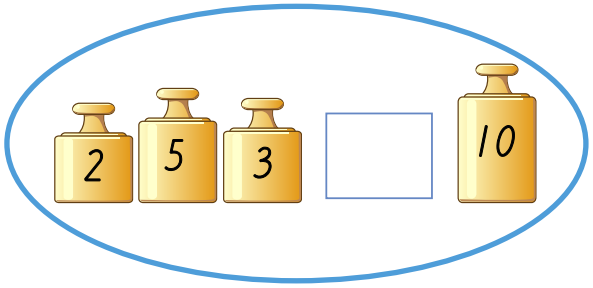

Väger det lika eller inte lika? Skriv rätt tecken i rutan.

= eller ≠

©Sara Bergroth och Skolplus AB. Användande av detta upphovsrättsskyddade material kräver giltig licens för Skolplus.

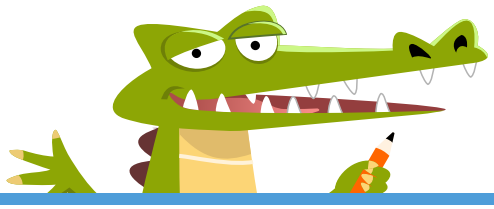



Hoppa med fåret på tallinjen. Skriv klart additionen.

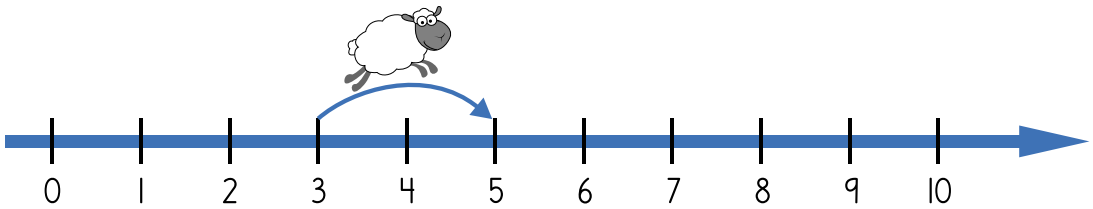


3 + ____ = ____

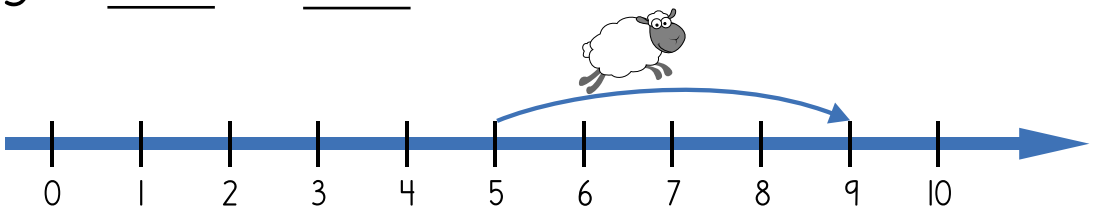


5 + ____ = ____

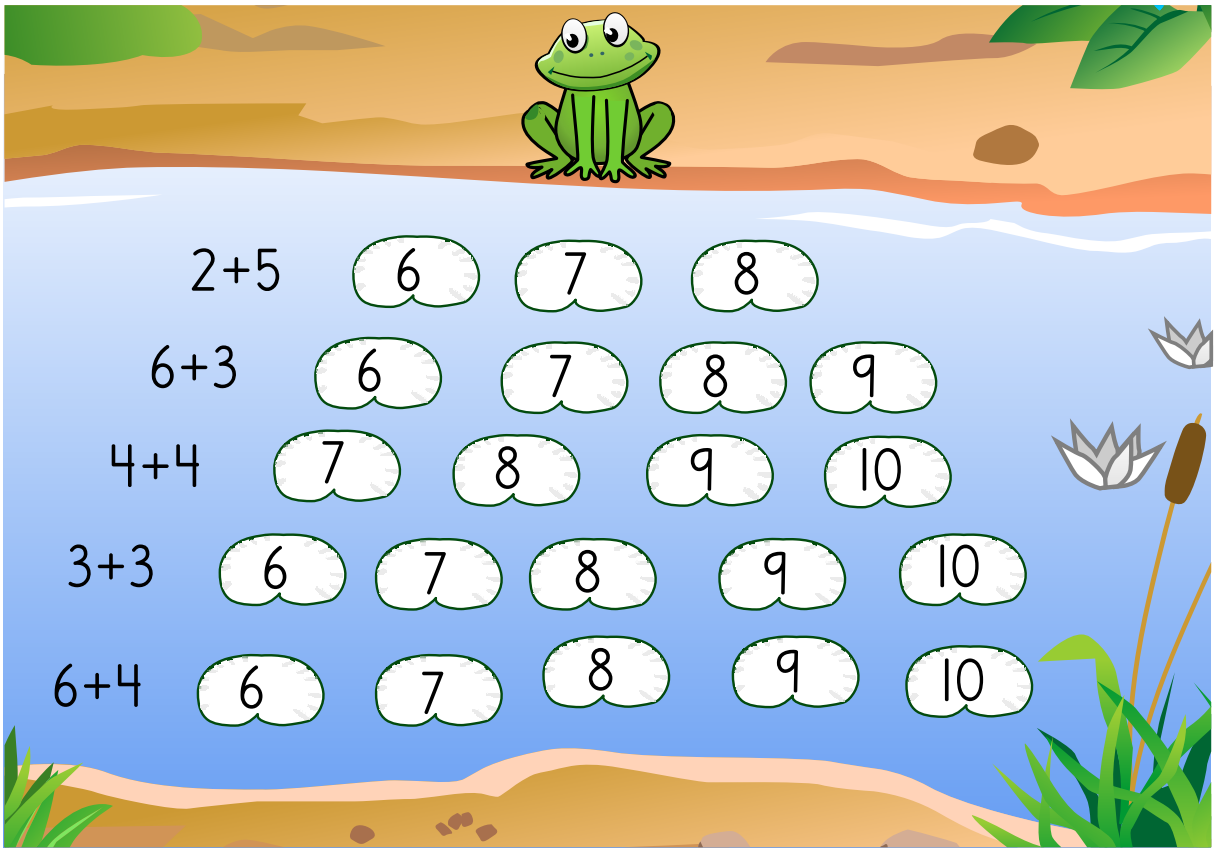

Hjälp grodan att hoppa över ån. Måla bladet med rätt summa grön.

©Sara Bergroth och Skolplus AB. Användande av detta upphovsrättsskyddade material kräver giltig licens för Skolplus.

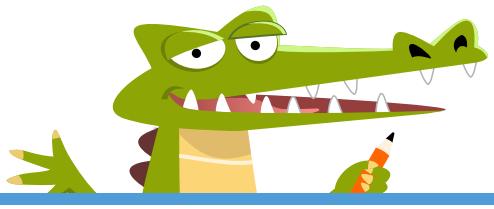



Rita morötter så att additionen stämmer. Skriv talet som saknas.

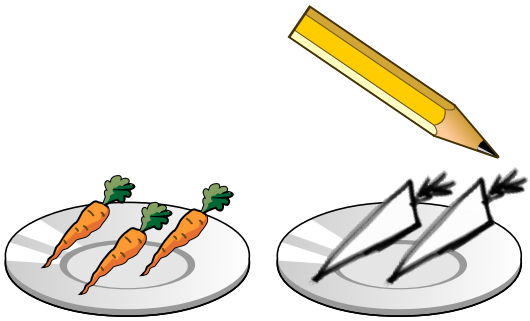

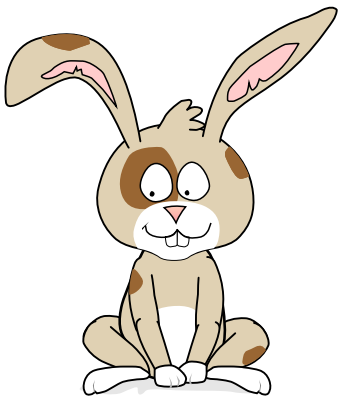

3 + 2 = 5

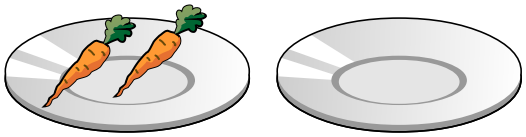

2 + _____ = 6

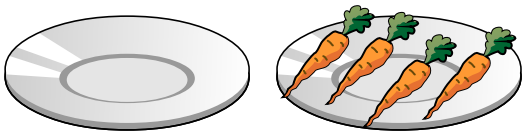

_____ + 4 = 7

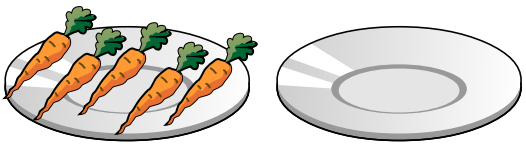

5 + _____ = 8

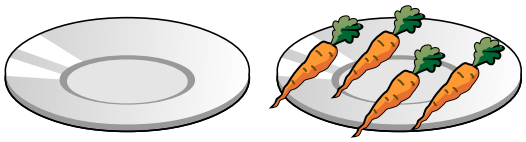

_____ + 4 = 9

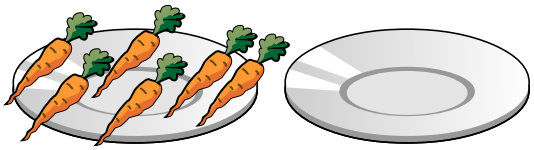

6 + _____ = 10

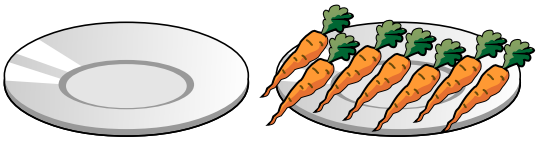

_____ + 7 = 10

©Sara Bergroth och Skolplus AB. Användande av detta upphovsrättsskyddade material kräver giltig licens för Skolplus.

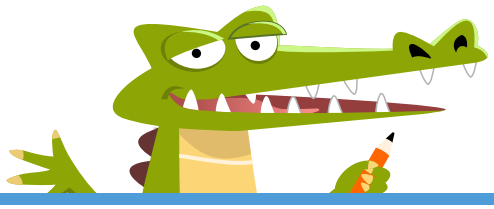



Det väger lika mycket på båda sidor. Skriv talet som saknas på vikten.

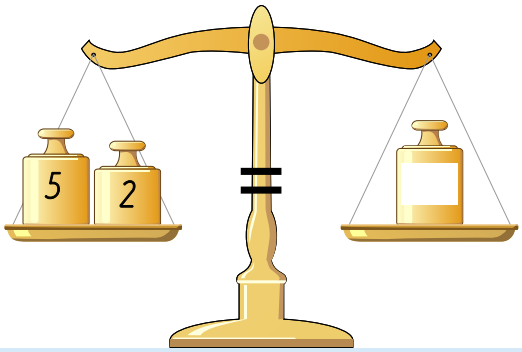


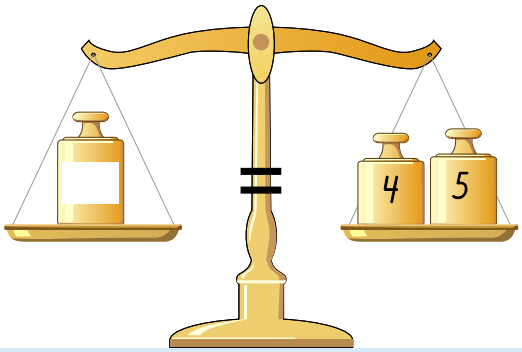


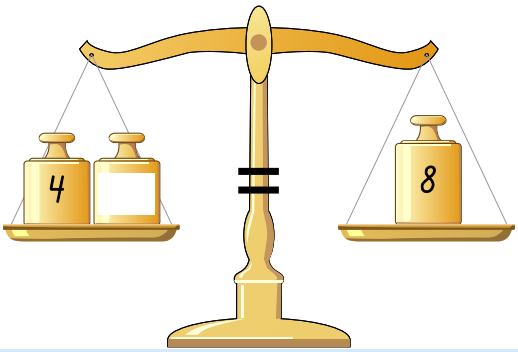


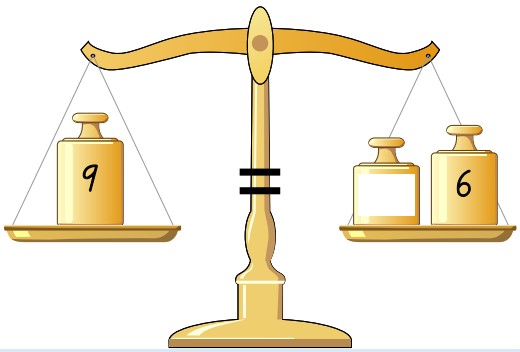


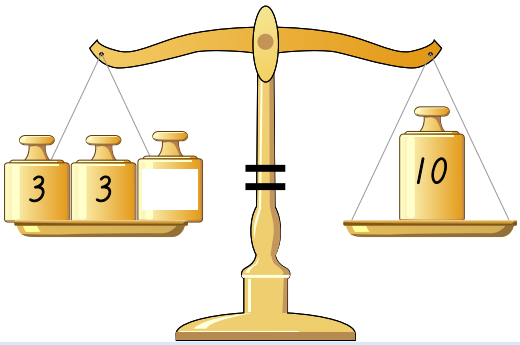


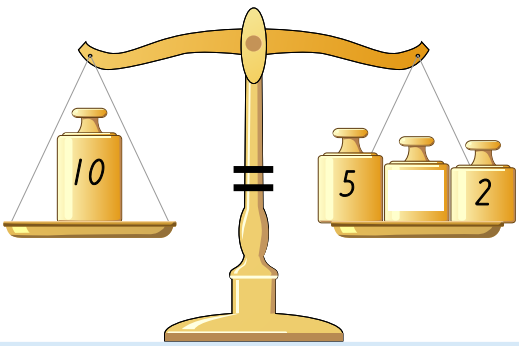


©Sara Bergroth och Skolplus AB. Användande av detta upphovsrättsskyddade material kräver giltig licens för Skolplus.

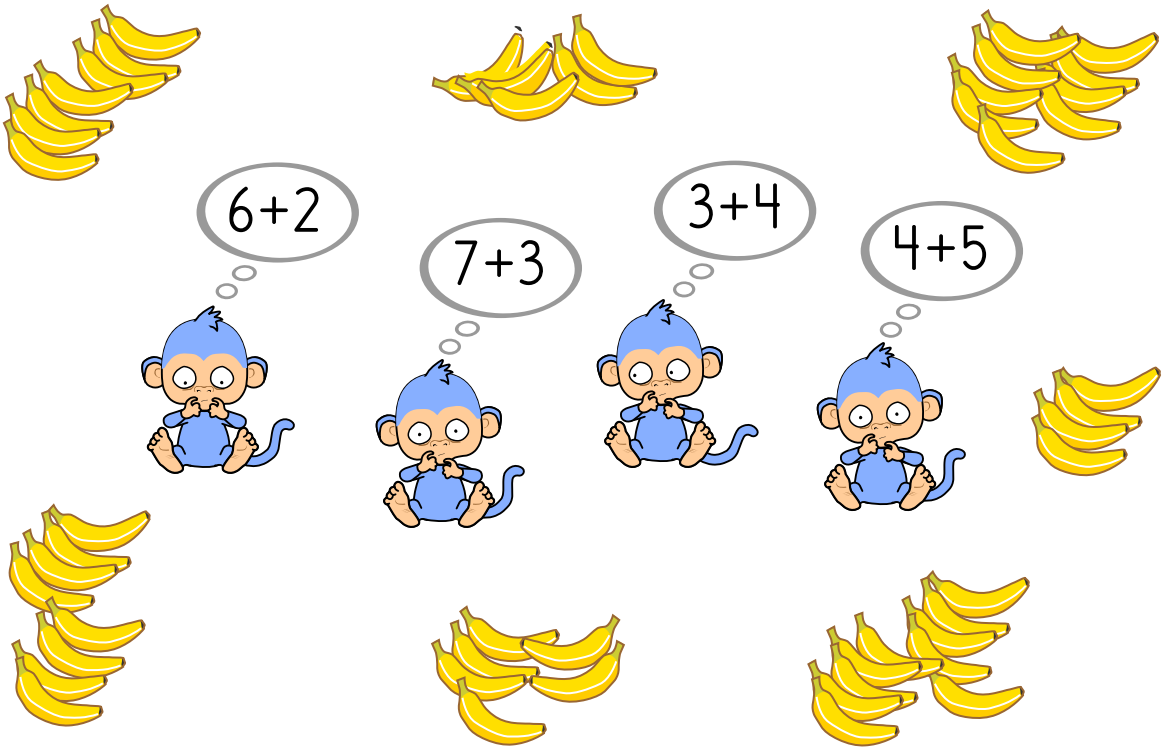

Hur många bananer får aporna? Dra streck.

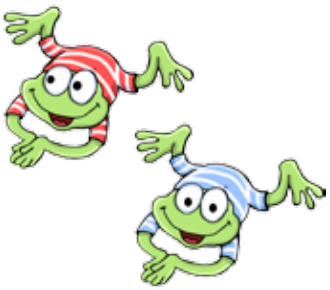

4 grodor simmar i vattnet. Det kommer 2 grodor till.

Hur många grodor är det nu?

_____

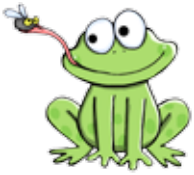

Grodan äter 4 myggor. Sedan äter han 5 till.

Hur många myggor äter grodan tillsammans?

_____

©Sara Bergroth och Skolplus AB. Användande av detta upphovsrättsskyddade material kräver giltig licens för Skolplus.