PÅSKMATTE

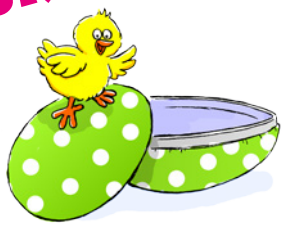

STAPELDIAGRAM

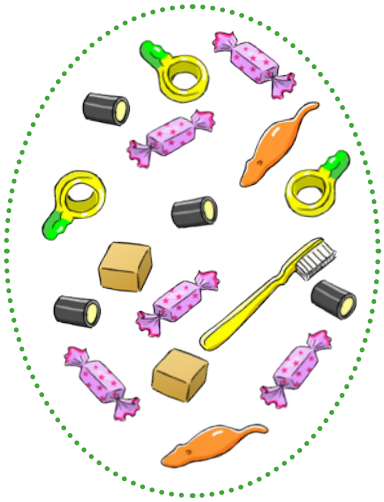

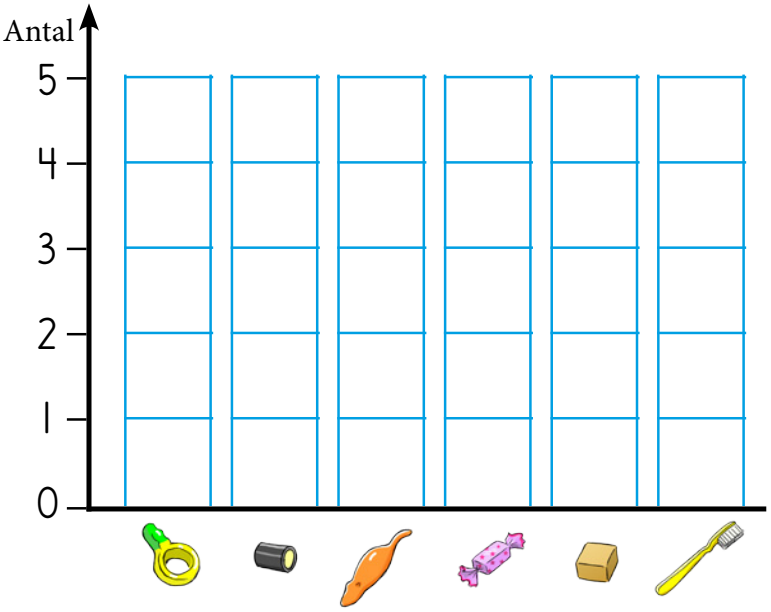

- Det här fick Leo i sitt påskägg. Räkna hur många han fick av varje sort och fyll i stapeldiagrammet.

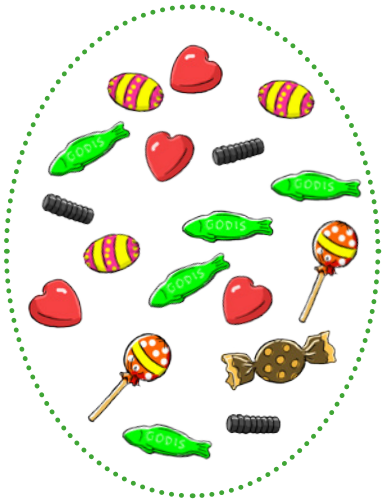

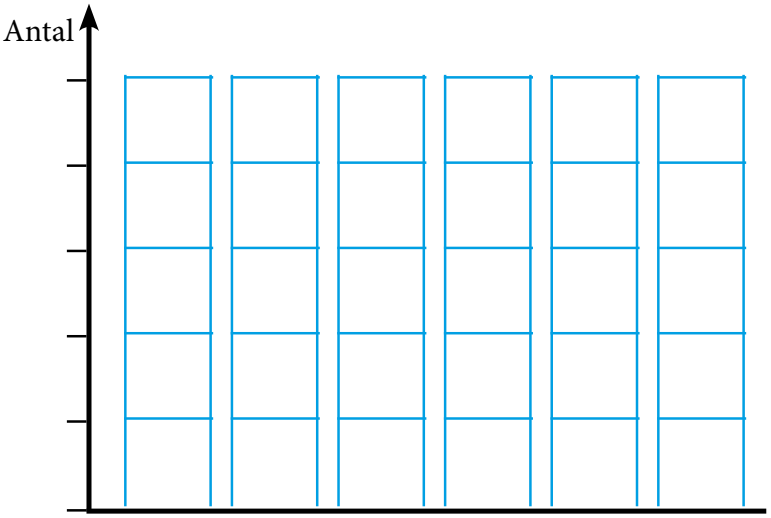

- Leos syster heter Meja. Det här fanns i hennes påskägg. Gör färdigt stapeldiagrammet och fyll i så att det visar hur många hon fick av varje sort.

Namn: .....

© Skolplus.se

© Skolplus AB. Användande av detta upphovsrättsskyddade material kräver giltig licens för Skolplus.

PÅSKMATTE

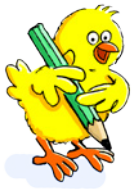

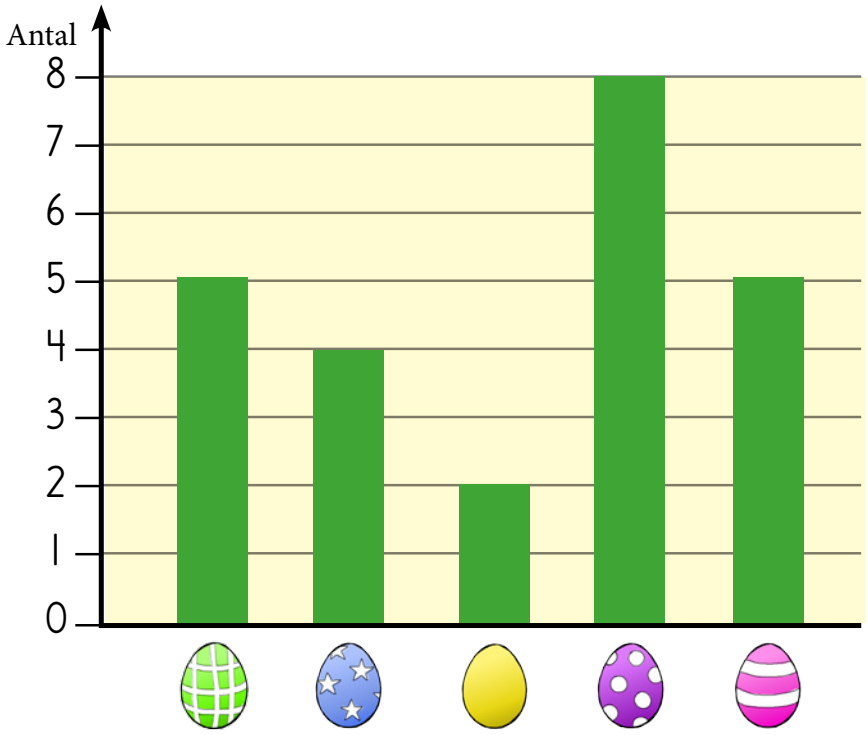

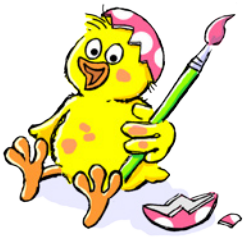

- Leo och Meja har gjort ett stapeldiagram som visar äggen de har målat till påsk. Ta hjälp av diagrammet och svara på frågorna.

Hur många randiga ägg har de målat?

Svar: .....

Vilket mönster är det på de flesta äggen?

Svar: .....

Vilket mönster har de målat på fyra stycken ägg?

Svar: .....

Två av mönstren är det lika många av. Vilka då?

Svar: .....

© Skolplus AB. Användande av detta upphovsrättsskyddade material kräver giltig licens för Skolplus.